AL/2018/10/S-I

සියලු ම හිමිකම් ඇවිරිණි / முழுப் பதிப்புரிமையுடையது / All Rights Reserved]

ශ්‍රී ලංකා විභාග දෙපාර්තමේන්තුව
இலங்கைப் பரீட்சைத் திணைக்களம்
Department of Examinations, Sri Lanka

අධ්‍යයන පොදු සහතික පත්‍ර (උසස් පෙළ) විභාගය, 2018 අගෝස්තු
கல்விப் பொதுத் தராதரப் பத்திர (உயர் தர)ப் பரீட்சை, 2018 ஓகஸ்ற்
General Certificate of Education (Adv. Level) Examination, August 2018

සංයුක්ත ගණිතය I
இணைந்த கணிதம் I
Combined Mathematics I

10 S I

2018.08.06 / 0830 - 1140

පැය තුනයි
மூன்று மணித்தியாலம்
Three hours

අමතර කියවීම් කාලය - මිනිත්තු 10 යි
மேலதிக வாசிப்பு நேரம் - 10 நிமிடங்கள்
Additional Reading Time - 10 minutes

අමතර කියවීම් කාලය ප්‍රශ්න පත්‍රය කියවා ප්‍රශ්න තෝරා ගැනීමටත් පිළිතුරු ලිවීමේදී ප්‍රමුඛත්වය දෙන ප්‍රශ්න සංවිධානය කර ගැනීමටත් යොදාගන්න.

විභාග අංකය							

උපදෙස්:

* මෙම ප්‍රශ්න පත්‍රය කොටස් දෙකකින් සමන්විත වේ;
  A කොටස (ප්‍රශ්න 1 - 10) සහ **B කොටස** (ප්‍රශ්න 11 - 17).
* **A කොටස:**
  සියලු ම ප්‍රශ්නවලට පිළිතුරු සපයන්න. එක් එක් ප්‍රශ්නය සඳහා ඔබේ පිළිතුරු, සපයා ඇති ඉඩෙහි ලියන්න. වැඩිපුර ඉඩ අවශ්‍ය වේ නම්, ඔබට අමතර ලියන කඩදාසි භාවිත කළ හැකි ය.
* **B කොටස:**
  ප්‍රශ්න **පහකට** පමණක් පිළිතුරු සපයන්න. ඔබේ පිළිතුරු, සපයා ඇති කඩදාසිවල ලියන්න.
* නියමිත කාලය අවසන් වූ පසු **A කොටසෙහි** පිළිතුරු පත්‍රය, **B කොටසෙහි** පිළිතුරු පත්‍රයට උඩින් සිටින පරිදි කොටස් දෙක අමුණා විභාග ශාලාධිපතිට භාර දෙන්න.
* ප්‍රශ්න පත්‍රයෙහි **B කොටස පමණක්** විභාග ශාලාවෙන් පිටතට ගෙන යාමට ඔබට අවසර ඇත.

පරීක්ෂකවරුන්ගේ ප්‍රයෝජනය සඳහා පමණි.

(10) සංයුක්ත ගණිතය I		
කොටස	ප්‍රශ්න අංකය	ලකුණු
A	1	
	2	
	3	
	4	
	5	
	6	
	7	
	8	
	9	
	10	
B	11	
	12	
	13	
	14	
	15	
	16	
	17	
	එකතුව	
	ප්‍රතිශතය	

I පත්‍රය	
II පත්‍රය	
එකතුව	
අවසාන ලකුණු	

අවසාන ලකුණු

ඉලක්කමෙන්	
අකුරෙන්	

සංකේත අංක

උත්තර පත්‍ර පරීක්ෂක		
පරීක්ෂා කළේ:	1	
	2	
අධීක්ෂණය කළේ:		

[දෙවැනි පිටුව බලන්න.

A කොටස

1. **ගණිත අභ්‍යුහන මූලධර්මය** භාවිතයෙන්, සියලු $n \in \mathbb{Z}^+$ සඳහා $\sum_{r=1}^{n} r^3 = \frac{1}{4}n^2(n+1)^2$ බව සාධනය කරන්න.

2. එක ම රූප සටහනක $y = 3 - |x|$ හා $y = |x-1|$ හි ප්‍රස්තාරවල දළ සටහන් අඳින්න.

   ඒ නයින් හෝ අන් අයුරකින් හෝ, $|x| + |x-1| \leq 3$ අසමානතාව සපුරාලන x හි සියලු ම තාත්ත්වික අගයන් සොයන්න.

3. ආගන්ඩ් සටහනක, $\text{Arg}(z-3i) = -\frac{\pi}{3}$ සපුරාලන z සංකීර්ණ සංඛ්‍යා නිරූපණය කරන ලක්ෂ්‍යවල පථයෙහි දළ සටහනක් අඳින්න.

ඒ නයින් හෝ අන් අයුරකින් හෝ, $\text{Arg}(\bar{z}+3i) = \frac{\pi}{3}$ වන පරිදි $|z-1|$ හි අවම අගය සොයන්න.

.....

.....

.....

.....

.....

.....

.....

.....

.....

.....

.....

.....

.....

.....

4. $\left(x^2 + \frac{3k}{x}\right)^8$ හි ද්විපද ප්‍රසාරණයේ x හා x^4 හි සංගුණක සමාන වේ. k නියතයෙහි අගය සොයන්න.

.....

.....

.....

.....

.....

.....

.....

.....

.....

.....

.....

.....

.....

.....

.....

.....

5. $\lim_{x \to 0} \dfrac{1-\cos\left(\dfrac{\pi x}{4}\right)}{x^2(x+1)} = \dfrac{\pi^2}{32}$ බව පෙන්වන්න.

6. $y = e^{2x}$, $y = e^{3-x}$, $x = 0$, $x = 3$ හා $y = 0$ වක්‍ර මගින් ආවෘත පෙදෙසෙහි වර්ගඵලය, වර්ග ඒකක $\dfrac{3}{2}(e^2 - 1)$ බව පෙන්වන්න.

Maths අපි .com

7. $\frac{\pi}{2} < t < \pi$ සඳහා $x = \ln\left(\tan\frac{t}{2}\right)$ හා $y = \sin t$ පරාමිතික සමීකරණ මගින් C වක්‍රයක් දෙනු ලැබේ.

$\frac{dy}{dx} = \cos t \sin t$ බව පෙන්වන්න.

$t = \frac{2\pi}{3}$ ට අනුරූප ලක්ෂ්‍යයෙහි දී C වක්‍රයට ඇඳි ස්පර්ශ රේඛාවෙහි අනුක්‍රමණය $-\frac{\sqrt{3}}{4}$ බව **අපෝහනය** කරන්න.

.....

.....

.....

.....

.....

.....

.....

.....

.....

.....

.....

.....

8. l_1 යනු $x + y - 5 = 0$ සරල රේඛාව යැයි ගනිමු. $P \equiv (3, 4)$ ලක්ෂ්‍යය හරහා යන හා l_1 ට ලම්බ වූ l_2 සරල රේඛාවෙහි සමීකරණය සොයන්න.

Q යනු l_1 හා l_2 හි ඡේදන ලක්ෂ්‍යය යැයි ද R යනු $PQ : QR = 1 : 2$ වන පරිදි l_2 මත වූ ලක්ෂ්‍යය යැයි ද ගනිමු. R හි ඛණ්ඩාංක සොයන්න.

.....

.....

.....

.....

.....

.....

.....

.....

.....

.....

.....

.....

.....

.....

.....

9. $P \equiv (1, 2)$ හා $Q \equiv (7, 10)$ යැයි ගනිමු. P හා Q ලක්ෂ්‍ය විෂ්කම්භයක අන්ත ලෙස වූ වෘත්තයෙහි සමීකරණය $S \equiv (x-1)(x-a) + (y-2)(y-b) = 0$ වන පරිදි a හා b නියතවල අගයන් ලියා දක්වන්න.

$S' \equiv S + \lambda(4x - 3y + 2) = 0$ යැයි ගනිමු; මෙහි $\lambda \in \mathbb{R}$ වේ. P හා Q ලක්ෂ්‍ය $S' = 0$ වෘත්තය මත පිහිටන බව පෙන්වා, මෙම වෘත්තය $R \equiv (1, 4)$ ලක්ෂ්‍යය හරහා යන පරිදි λ හි අගය සොයන්න.

.....

.....

.....

.....

.....

.....

.....

.....

.....

.....

.....

.....

.....

10. $x \neq (2n+1)\frac{\pi}{2}$ සඳහා $\sec^3 x + 2\sec^2 x \tan x + \sec x \tan^2 x = \dfrac{\cos x}{(1 - \sin x)^2}$ බව පෙන්වන්න; මෙහි $n \in \mathbb{Z}$ වේ.

.....

.....

.....

.....

.....

.....

.....

.....

.....

.....

.....

.....

.....

.....

.....

.....

.....

Maths අපි .com

සියලු ම හිමිකම් ඇවිරිණි / முழுப் பதிப்புரிமையுடையது / All Rights Reserved]

ශ්‍රී ලංකා විභාග දෙපාර්තමේන්තුව
இலங்கைப் பரீட்சைத் திணைக்களம்
Department of Examinations, Sri Lanka

අධ්‍යයන පොදු සහතික පත්‍ර (උසස් පෙළ) විභාගය, 2018 අගෝස්තු
கல்விப் பொதுத் தராதரப் பத்திர (உயர் தர)ப் பரீட்சை, 2018 ஓகஸ்ற்
General Certificate of Education (Adv. Level) Examination, August 2018

සංයුක්ත ගණිතය I
இணைந்த கணிதம் I
Combined Mathematics I

10 S I

B කොටස

* ප්‍රශ්න **පහකට** පමණක් පිළිතුරු සපයන්න.

11. (*a*) $a, b \in \mathbb{R}$ යැයි ගනිමු. $3x^2 - 2(a+b)x + ab = 0$ සමීකරණයේ විවේචකය a හා b ඇසුරෙන් ලියා දක්වා **ඒ නයින්**, මෙම සමීකරණයේ මූල තාත්ත්වික බව පෙන්වන්න.

මෙම මූල α හා β යැයි ගනිමු. a හා b ඇසුරෙන් $\alpha + \beta$ හා $\alpha\beta$ ලියා දක්වන්න.

දැන්, $\beta = \alpha + 2$ යැයි ගනිමු. $a^2 - ab + b^2 = 9$ බව පෙන්වා,

$|a| \le \sqrt{12}$ බව **අපෝහනය** කර, a ඇසුරෙන් b සොයන්න.

(*b*) $c(\neq 0)$ හා d තාත්ත්වික සංඛ්‍යා යැයි ද $f(x) = x^3 + 4x^2 + cx + d$ යැයි ද ගනිමු. $(x + c)$ මගින් $f(x)$ බෙදූ විට ශේෂය $-c^3$ වේ. තව ද $(x - c)$ යන්න $f(x)$ හි සාධකයක් වේ. $c = -2$ හා $d = -12$ බව පෙන්වන්න.

c හා d හි මෙම අගයන් සඳහා $(x^2 - 4)$ මගින් $f(x)$ බෙදූ විට ශේෂය සොයන්න.

12. (*a*) එක එකක පිරිමි ළමයින් තිදෙනකු හා ගැහැනු ළමයින් දෙදෙනකු සිටින කණ්ඩායම් දෙකක සාමාජිකයන් අතුරෙන්, සාමාජිකයන් හයදෙනකුගෙන් යුත් කමිටුවක් තෝරා ගත යුතුව ඇත්තේ කමිටුවේ සිටින ගැහැනු ළමයින් සංඛ්‍යාව වැඩි තරමින් දෙදෙනකු වන පරිදි ය.

(i) කමිටුවට එක් එක් කණ්ඩායමෙන් සාමාජිකයන් ඉරට්ටේ සංඛ්‍යාවක් තෝරා ගත යුතු නම්,

(ii) කමිටුවට එක් ගැහැනු ළමයකු පමණක් තෝරා ගත යුතු නම්,

සෑදිය හැකි එවැනි වෙනස් කමිටු ගණන සොයන්න.

(*b*) $r \in \mathbb{Z}^+$ සඳහා $f(r) = \dfrac{1}{(r+1)^2}$ සහ $U_r = \dfrac{(r+2)}{(r+1)^2(r+3)^2}$ යැයි ගනිමු.

$r \in \mathbb{Z}^+$ සඳහා $f(r) - f(r+2) = 4U_r$ බව පෙන්වන්න.

ඒ නයින්, $n \in \mathbb{Z}^+$ සඳහා $\displaystyle\sum_{r=1}^{n} U_r = \frac{13}{144} - \frac{1}{4(n+2)^2} - \frac{1}{4(n+3)^2}$ බව පෙන්වන්න.

$\displaystyle\sum_{r=1}^{\infty} U_r$ අපරිමිත ශ්‍රේණිය අභිසාරී බව **අපෝහනය** කර එහි ඓක්‍යය සොයන්න.

$n \in \mathbb{Z}^+$ සඳහා $t_n = \displaystyle\sum_{r=n}^{2n} U_r$ යැයි ගනිමු.

$\displaystyle\lim_{n \to \infty} t_n = 0$ බව පෙන්වන්න.

13. (*a*) $\mathbf{A} = \begin{pmatrix} 1 & 1 & 0 \\ 2 & 4 & -1 \end{pmatrix}$ හා $\mathbf{B} = \begin{pmatrix} 3 & 2a \\ -1 & 0 \\ 1 & 3a \end{pmatrix}$ යැයි ගනිමු; මෙහි $a \in \mathbb{R}$ වේ.

$\mathbf{P} = \mathbf{AB}$ මගින් අර්ථ දැක්වෙන $\mathbf{P}$ න්‍යාසය සොයා, a හි කිසිදු අගයකට $\mathbf{P}^{-1}$ **නොපවතින** බව පෙන්වන්න.

$\mathbf{P}\begin{pmatrix} 1 \\ 2 \end{pmatrix} = 5\begin{pmatrix} 2 \\ 1 \end{pmatrix}$ නම්, $a = 2$ බව පෙන්වන්න.

a සඳහා මෙම අගය සහිත ව, $\mathbf{Q} = \mathbf{P} + \mathbf{I}$ යැයි ගනිමු; මෙහි $\mathbf{I}$ යනු ගණය 2 වන ඒකක න්‍යාසයයි.

$\mathbf{Q}^{-1}$ ලියා දක්වා $\mathbf{AA}^{\mathrm{T}} - \frac{1}{2}\mathbf{R} = \left(\frac{1}{5}\mathbf{Q}\right)^{-1}$ වන පරිදි $\mathbf{R}$ න්‍යාසය සොයන්න.

(*b*) $z = x + iy$ යැයි ගනිමු; මෙහි $x, y \in \mathbb{R}$ වේ. z හි, මාපාංකය $|z|$ හා ප්‍රතිබද්ධය $\bar{z}$ අර්ථ දක්වන්න.

(i) $z\bar{z} = |z|^2$,

(ii) $z + \bar{z} = 2\,\mathrm{Re}\,z$ හා $z - \bar{z} = 2i\,\mathrm{Im}\,z$

බව පෙන්වන්න.

$z \neq 1$ හා $w = \dfrac{1+z}{1-z}$ යැයි ගනිමු. $\mathrm{Re}\,w = \dfrac{1-|z|^2}{|1-z|^2}$ හා $\mathrm{Im}\,w = \dfrac{2\,\mathrm{Im}\,z}{|1-z|^2}$ බව පෙන්වන්න.

$z = \cos\alpha + i\sin\alpha$ $(0 < \alpha < 2\pi)$ නම්, $w = i\cot\frac{\alpha}{2}$ බව තව දුරටත් පෙන්වන්න.

(*c*) ආගන්ඩ් සටහනක, A හා B ලක්ෂ්‍ය පිළිවෙළින් $-3i$ හා 4 සංකීර්ණ සංඛ්‍යා නිරූපණය කරයි. C හා D ලක්ෂ්‍ය පළමුවන වෘත්ත පාදකයේ පිහිටන්නේ $ABCD$ රොම්බසයක් හා $B\hat{A}D = \theta$ වන පරිදි ය; මෙහි $\theta = \sin^{-1}\left(\frac{7}{25}\right)$ වේ. C හා D ලක්ෂ්‍ය මගින් නිරූපණය කරනු ලබන සංකීර්ණ සංඛ්‍යා සොයන්න.

14. (*a*) $x \neq -1, \frac{1}{3}$ සඳහා $f(x) = \dfrac{16(x-1)}{(x+1)^2(3x-1)}$ යැයි ගනිමු.

$x \neq -1, \frac{1}{3}$ සඳහා $f(x)$ හි ව්‍යුත්පන්නය, $f'(x)$ යන්න $f'(x) = \dfrac{-32x(3x-5)}{(x+1)^3(3x-1)^2}$ මගින් දෙනු ලබන බව පෙන්වන්න.

ස්පර්ශෝන්මුඛ හා හැරුම් ලක්ෂ්‍ය දක්වමින් $y = f(x)$ හි ප්‍රස්තාරයේ දළ සටහනක් අඳින්න.

ප්‍රස්තාරය භාවිතයෙන්, $k(x+1)^2(3x-1) = 16(x-1)$ සමීකරණයට හරියටම එක් මූලයක් පවතින පරිදි $k \in \mathbb{R}$ හි අගයන් සොයන්න.

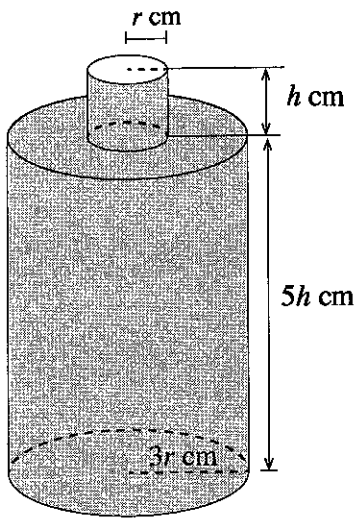

(*b*) අරය $3r$ cm හා උස $5h$ cm වන සංවෘත කුහර ඍජු වෘත්ත සිලින්ඩරයක උඩත් මුහුණතින් අරය r cm වන තැටියක් ඉවත් කර, අරය r cm හා උස h cm වන විවෘත කුහර ඍජු වෘත්ත සිලින්ඩරයක් රූපයේ දැක්වෙන පරිදි සවිකර 391π cm^3 ක පරිමාවක් සහිත බෝතලයක් සාදා ගත යුතුව ඇත. බෝතලයේ මුළු පෘෂ්ඨ වර්ගඵලය S cm^2 යන්න $S = \pi r\,(32h + 17r)$ **බව දී ඇත.** S අවම වන පරිදි r හි අගය සොයන්න.

15. (*a*) (i) x^2, x^1 හා x^0 හි සංගුණක සැසඳීමෙන්,

සියලු $x \in \mathbb{R}$ සඳහා $Ax^2(x-1) + Bx(x-1) + C(x-1) - Ax^3 = 1$ වන පරිදි A, B හා C නියතවල අගයන් සොයන්න.

ඒ නයින්, $\dfrac{1}{x^3(x-1)}$ යන්න භින්න භාග වලින් ලියා දක්වා $\displaystyle\int \frac{1}{x^3(x-1)}\,dx$ සොයන්න.

(ii) කොටස් වශයෙන් අනුකලනය භාවිතයෙන්, $\displaystyle\int x^2 \cos 2x\,dx$ සොයන්න.

(*b*) $\theta = \tan^{-1}(\cos x)$ ආදේශය භාවිතයෙන්, $\displaystyle\int_0^{\pi} \frac{\sin x}{\sqrt{1+\cos^2 x}}\,dx = 2\ln\left(1+\sqrt{2}\right)$ බව පෙන්වන්න.

a නියතයක් වන $\displaystyle\int_0^a f(x)\,dx = \int_0^a f(a-x)\,dx$ සූත්‍රය භාවිතයෙන්, $\displaystyle\int_0^{\pi} \frac{x\sin x}{\sqrt{1+\cos^2 x}}\,dx$ සොයන්න.

16. $A \equiv (-2, -3)$ හා $B \equiv (4, 5)$ යැයි ගනිමු. AB රේඛාව සමග l_1 හා l_2 රේඛා එක එකක් සාදන සුළු කෝණය $\dfrac{\pi}{4}$ වන පරිදි A ලක්ෂ්‍යය හරහා යන l_1 හා l_2 රේඛාවල සමීකරණ සොයන්න.

P හා Q ලක්ෂ්‍ය පිළිවෙළින් l_1 හා l_2 මත ගෙන ඇත්තේ $APBQ$ සමචතුරස්‍රයක් වන පරිදි ය.

PQ හි සමීකරණය සොයා, P හා Q හි ඛණ්ඩාංක සොයන්න.

තව ද A, P, B හා Q ලක්ෂ්‍ය හරහා යන S වෘත්තයේ සමීකරණය සොයන්න.

$\lambda > 1$ යැයි ගනිමු. $R \equiv (4\lambda, 5\lambda)$ ලක්ෂ්‍යය, S වෘත්තයට පිටතින් පිහිටන බව පෙන්වන්න.

R ලක්ෂ්‍යයේ සිට S වෘත්තයට ඇඳි ස්පර්ශකවල ස්පර්ශ ජ්‍යායේ සමීකරණය සොයන්න.

$\lambda\,(> 1)$ විචලනය වන විට, මෙම ස්පර්ශ ජ්‍යායන් අචල ලක්ෂ්‍යයක් හරහා යන බව පෙන්වන්න.

17. (*a*) $0 \le \theta \le \pi$ සඳහා $\cos 2\theta + \cos 3\theta = 0$ විසඳන්න.

$\cos\theta$ ඇසුරෙන් $\cos 2\theta$ හා $\cos 3\theta$ ලියා දක්වා, $\cos 2\theta + \cos 3\theta = 4t^3 + 2t^2 - 3t - 1$ බව පෙන්වන්න; මෙහි $t = \cos\theta$ වේ.

ඒ නයින්, $4t^3 + 2t^2 - 3t - 1 = 0$ සමීකරණයෙහි මූල තුන ලියා දක්වා $4t^2 - 2t - 1 = 0$ සමීකරණයෙහි මූල $\cos\frac{\pi}{5}$ හා $\cos\frac{3\pi}{5}$ බව පෙන්වන්න.

$\cos\frac{3\pi}{5} = \frac{1-\sqrt{5}}{4}$ බව **අපෝහනය** කරන්න.

(*b*) ABC ත්‍රිකෝණයක් යැයි ද D යනු $BD : DC = m : n$ වන පරිදි BC මත වූ ලක්ෂ්‍යය යැයි ද ගනිමු; මෙහි $m, n > 0$ වේ. $B\hat{A}D = \alpha$ හා $D\hat{A}C = \beta$ බව දී ඇත. BAD හා DAC ත්‍රිකෝණ සඳහා සයින් නීතිය භාවිතයෙන්, $\frac{mb}{nc} = \frac{\sin\alpha}{\sin\beta}$ බව පෙන්වන්න; මෙහි $b = AC$ හා $c = AB$ වේ.

ඒ නයින්, $\frac{mb - nc}{mb + nc} = \tan\left(\frac{\alpha-\beta}{2}\right)\cot\left(\frac{\alpha+\beta}{2}\right)$ බව පෙන්වන්න.

(*c*) $2\tan^{-1}\left(\frac{1}{3}\right) + \tan^{-1}\left(\frac{4}{3}\right) = \frac{\pi}{2}$ බව පෙන්වන්න.

***

Maths අපි .com

සියලු ම හිමිකම් ඇවිරිණි / முழுப் பதிப்புரிமையுடையது / All Rights Reserved]

ශ්‍රී ලංකා විභාග දෙපාර්තමේන්තුව ශ්‍රී ලංකා විභාග දෙපාර්තමේන්තුව
இலங்கைப் பரீட்சைத் திணைக்களம் இலங்கைப் பரீட்சைத் திணைக்களம்
Department of Examinations, Sri Lanka Department of Examinations, Sri Lanka

අධ්‍යයන පොදු සහතික පත්‍ර (උසස් පෙළ) විභාගය, 2018 අගෝස්තු
கல்விப் பொதுத் தராதரப் பத்திர (உயர் தர)ப் பரீட்சை, 2018 ஓகஸ்ற்
General Certificate of Education (Adv. Level) Examination, August 2018

40231

සංයුක්ත ගණිතය II
இணைந்த கணிதம் II
Combined Mathematics II

10 S II

2018.08.08 / 0830 - 1140

පැය තුනයි
மூன்று மணித்தியாலம்
Three hours

අමතර කියවීම් කාලය - මිනිත්තු 10 යි
மேலதிக வாசிப்பு நேரம் - 10 நிமிடங்கள்
Additional Reading Time - 10 minutes

අමතර කියවීම් කාලය ප්‍රශ්න පත්‍රය කියවා ප්‍රශ්න තෝරා ගැනීමටත් පිළිතුරු ලිවීමේදී ප්‍රමුඛත්වය දෙන ප්‍රශ්න සංවිධානය කර ගැනීමටත් යොදාගන්න.

විභාග අංකය							

උපදෙස්:

* මෙම ප්‍රශ්න පත්‍රය කොටස් දෙකකින් සමන්විත වේ;
  A කොටස (ප්‍රශ්න 1 - 10) සහ **B කොටස** (ප්‍රශ්න 11 - 17).
* **A කොටස:**
  සියලු ම ප්‍රශ්නවලට පිළිතුරු සපයන්න. එක් එක් ප්‍රශ්නය සඳහා ඔබේ පිළිතුරු, සපයා ඇති ඉඩෙහි ලියන්න. වැඩිපුර ඉඩ අවශ්‍ය වේ නම්, ඔබට අමතර ලියන කඩදාසි භාවිත කළ හැකි ය.
* **B කොටස:**
  ප්‍රශ්න **පහකට** පමණක් පිළිතුරු සපයන්න. ඔබේ පිළිතුරු, සපයා ඇති කඩදාසිවල ලියන්න.
* නියමිත කාලය අවසන් වූ පසු **A කොටසෙහි** පිළිතුරු පත්‍රය, **B කොටසෙහි** පිළිතුරු පත්‍රයට උඩින් සිටින පරිදි කොටස් දෙක අමුණා විභාග ශාලාධිපතිට භාර දෙන්න.
* ප්‍රශ්න පත්‍රයෙහි **B කොටස පමණක්** විභාග ශාලාවෙන් පිටතට ගෙන යාමට ඔබට අවසර ඇත.
* මෙම ප්‍රශ්න පත්‍රයෙහි g මගින් ගුරුත්වජ ත්වරණය දැක්වෙයි.

පරීක්ෂකවරුන්ගේ ප්‍රයෝජනය සඳහා පමණි.

(10) සංයුක්ත ගණිතය II		
කොටස	ප්‍රශ්න අංකය	ලකුණු
A	1	
	2	
	3	
	4	
	5	
	6	
	7	
	8	
	9	
	10	
B	11	
	12	
	13	
	14	
	15	
	16	
	17	
	එකතුව	
	ප්‍රතිශතය	

I පත්‍රය	
II පත්‍රය	
එකතුව	
අවසාන ලකුණු	

අවසාන ලකුණු

ඉලක්කමෙන්	
අකුරෙන්	

සංකේත අංක

උත්තර පත්‍ර පරීක්ෂක		
පරීක්ෂා කළේ:	1	
	2	
අධීක්ෂණය කළේ:		

[දෙවැනි පිටුව බලන්න.

A කොටස

1. සුමට තිරස් මේසයක් මත එකම සරල රේඛාවක් දිගේ එකිනෙක දෙසට එකම u වේගයෙන් චලනය වෙමින් තිබෙන, ස්කන්ධ පිළිවෙළින් $2m$ හා m වූ A හා B අංශු දෙකක් සරල ලෙස ගැටේ. ගැටුමෙන් මොහොතකට පසු A අංශුව නිශ්චලතාවට පැමිණෙයි. ප්‍රත්‍යාගති සංගුණකය $\frac{1}{2}$ බව ද ගැටුම නිසා B මත යෙදෙන ආවේගයෙහි විශාලත්වය $2mu$ බව ද පෙන්වන්න.

2. තිරස් බිම මත වූ ලක්ෂ්‍යයක සිට තිරසට $\alpha\left(0 < \alpha < \frac{\pi}{2}\right)$ කෝණයකින් $u = \sqrt{2gR}$ ආරම්භක වේගයෙන් අංශුවක් ප්‍රක්ෂේප කරනු ලැබේ; මෙහි R යනු, බිම මත ප්‍රක්ෂිප්තයේ තිරස් පරාසය වේ. තිබිය හැකි ආරම්භක ප්‍රක්ෂේපණ දිශා දෙක අතර කෝණය $\frac{\pi}{3}$ බව පෙන්වන්න.

3.

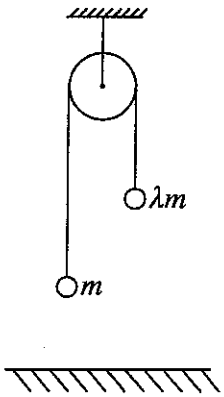

ස්කන්ධය m වූ P අංශුවක් හා ස්කන්ධය λm වූ Q අංශුවක් අචල, සුමට කප්පියක් උඩින් යන සැහැල්ලු අවිතන්‍ය තන්තුවක දෙකෙළවරට ඇඳා ඇත. රූපයේ දැක්වෙන පරිදි, තන්තුව තදව ඇතිව, පද්ධතිය නිශ්චලතාවයේ සිට මුදා හරිනු ලබයි. P අංශුව $\frac{g}{2}$ ත්වරණයකින් පහළට චලනය වේ. $\lambda = \frac{1}{3}$ බව පෙන්වන්න.

P අංශුව තිරස් **අප්‍රත්‍යස්ථ** ගෙබිමක v වේගයෙන් ගැටෙයි නම් හා Q අංශුව කිසිවිටෙකත් කප්පිය කරා ළඟා නොවේ නම්, P අංශුව බිම ගැටුණු මොහොතේ සිට Q අංශුව උපරිම උසට ළඟා වීමට ගන්නා කාලය සොයන්න.

.....

.....

.....

.....

.....

.....

.....

.....

.....

.....

.....

.....

.....

4. ස්කන්ධය 1200 kg වූ කාරයක් එන්ජිම ක්‍රියා විරහිත කර තිරසට α කෝණයක් ආනත වූ ඍජු පාරක් දිගේ පහළට යම් නියත වේගයකින් චලනය වේ; මෙහි $\sin\alpha = \frac{1}{30}$ වේ. ගුරුත්වජ ත්වරණය $g = 10\ \mathrm{m\,s^{-2}}$ ලෙස ගනිමින් කාරයේ චලිතයට ප්‍රතිරෝධය නිව්ටන වලින් සොයන්න.

කාරය, එම ප්‍රතිරෝධයටම යටත්ව $\frac{1}{6}\ \mathrm{m\,s^{-2}}$ ත්වරණයක් සහිත ව එම පාරම දිගේ ඉහළට ගමන් කරන විට, එහි වේගය $15\ \mathrm{m\,s^{-1}}$ වන මොහොතේ දී එන්ජිමේ ජවය කිලෝවොට් වලින් සොයන්න.

.....

.....

.....

.....

.....

.....

.....

.....

.....

.....

.....

.....

.....

40231

5. සුපුරුදු අංකනයෙන්, $3\mathbf{i}$ හා $2\mathbf{i}+3\mathbf{j}$ යනු O අචල මූලයකට අනුබද්ධයෙන් පිළිවෙළින් A හා B ලක්ෂ්‍ය දෙකක පිහිටුම් දෛශික යැයි ගනිමු. C යනු $O\hat{C}A = \frac{\pi}{2}$ වන පරිදි OB සරල රේඛාව මත පිහිටි ලක්ෂ්‍යය යැයි ගනිමු. $\overrightarrow{OC}$ දෛශිකය $\mathbf{i}$ හා $\mathbf{j}$ ඇසුරෙන් සොයන්න.

.....

.....

.....

.....

.....

.....

.....

.....

.....

.....

.....

.....

.....

.....

.....

6.

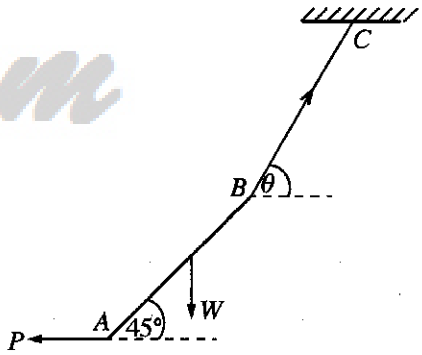

දිග $2a$ හා බර W වූ AB ඒකාකාර දණ්ඩක්, BC සැහැල්ලු අවිතන්‍ය තන්තුවක් මගින් හා A කෙළවරේ දී යොදන ලද P තිරස් බලයක් මගින් රූපයේ දැක්වෙන පරිදි සමතුලිතතාවේ අල්වා තබා ඇත. දණ්ඩ, තිරස සමග $45°$ කෝණයක් සාදන බව දී ඇත්නම්, BC තන්තුව තිරස සමග සාදන θ කෝණය $\tan\theta = 2$ මගින් දෙනු ලබන බව පෙන්වන්න.

මෙම පිහිටීමේ දී තන්තුවේ ආතතිය W ඇසුරෙන් සොයන්න.

.....

.....

.....

.....

.....

.....

.....

.....

.....

.....

.....

.....

.....

.....

7. A හා B යනු S නියැදි අවකාශයක සිද්ධි දෙකක් යැයි ගනිමු. සුපුරුදු අංකනයෙන්, $P(A)=\frac{1}{3}$, $P(B)=\frac{1}{4}$ හා $P(A\cap B)=\frac{1}{6}$ වේ. $P(A|B'), P(A'\cap B')$ හා $P(B'|A')$ සොයන්න; මෙහි A' හා B' මගින් පිළිවෙළින් A හා B සිද්ධිවල අනුපූරක සිද්ධි දැක්වේ.

8. පාටින් හැර අන් සෑම අයුරකින්ම සමාන වූ රතු බෝල 4 ක් හා කළු බෝල 3 ක් මල්ලක අඩංගු වේ. වරකට එක බැගින් ප්‍රතිස්ථාපනයෙන් තොරව, බෝල හතරක් සසම්භාවී ලෙස මල්ලෙන් ඉවතට ගනු ලැබේ.

(i) ඉවතට ගනු ලබන බෝල එකම පාටින් යුක්ත වීමේ,

(ii) ඕනෑම අනුයාත ඉවතට ගැනීම් දෙකක දී ඉවතට ගනු ලබන බෝල වෙනස් පාටින් යුක්ත වීමේ,

සම්භාවිතාව සොයන්න.

9. එක එකක් 8 ට අඩු ධන නිඛිල පහකට එක මාතයක් පමණක් ඇත. ඒවායේ මධ්‍යන්‍යය, මාතය හා මධ්‍යස්ථය $6:10:5$ අනුපාතවලට පිහිටයි. මෙම නිඛිල පහ සොයන්න.

10. එක්තරා නගරයක උෂ්ණත්වය දින 20ක් සඳහා දිනපතා වාර්තාගත කරන ලදී. මෙම දත්ත කුලකය සඳහා මධ්‍යන්‍යය μ හා සම්මත අපගමනය σ පිළිවෙළින් $28\,^{\circ}C$ හා $4\,^{\circ}C$ ලෙස ගණනය කර තිබුණි. කෙසේ නමුත් ඉහත උෂ්ණත්වවලින් දෙකක් $35\,^{\circ}C$ හා $21\,^{\circ}C$ ලෙස වැරදියට ඇතුළත් කර ඇති බව සොයා ගැනීමෙන් පසුව ඒවා $25\,^{\circ}C$ හා $31\,^{\circ}C$ ලෙස නිවැරදි කරන ලදී. μ හා σ හි නිවැරදි අගයන් සොයන්න.

Maths as a game

සියලු ම හිමිකම් ඇවිරිණි / முழுப் பதிப்புரிமையுடையது / All Rights Reserved]

ශ්‍රී ලංකා විභාග දෙපාර්තමේන්තුව
இலங்கைப் பரீட்சைத் திணைக்களம்
Department of Examinations, Sri Lanka

අධ්‍යයන පොදු සහතික පත්‍ර (උසස් පෙළ) විභාගය, 2018 අගෝස්තු
கல்விப் பொதுத் தராதரப் பத்திர (உயர் தர)ப் பரீட்சை, 2018 ஓகஸ்ற்
General Certificate of Education (Adv. Level) Examination, August 2018

සංයුක්ත ගණිතය II
இணைந்த கணிதம் II
Combined Mathematics II

10 S II

B කොටස

* ප්‍රශ්න **පහකට** පමණක් පිළිතුරු සපයන්න.

(මෙම ප්‍රශ්න පත්‍රයෙහි g මගින් ගුරුත්වජ ත්වරණය දැක්වෙයි.)

11. (*a*) මීටර $4d$ ගැඹුරු පතලක චලනය වන සෝපානයක් $t = 0$ කාලයේ දී A ලක්ෂ්‍යයකින් නිශ්චලතාවේ සිට සිරස් ව පහළට චලනය වීමට පටන් ගනී. එය, පළමුව $\frac{g}{2}\ \mathrm{m\,s^{-2}}$ නියත ත්වරණයෙන් මීටර d දුරක් චලනය වී ඊළඟට එම චලිතය අවසානයේ ලබාගත් ප්‍රවේගයෙන් තව මීටර d දුරක් චලනය වේ. සෝපානය ඉන්පසු A සිට මීටර $4d$ දුරක් පහළින් පිහිටි B ලක්ෂ්‍යයේ දී නිශ්චලතාවට පැමිණෙන පරිදි නියත මන්දනයකින් ඉතිරි දුර ද චලනය වේ.

සෝපානයෙහි චලිතය සඳහා ප්‍රවේග-කාල වක්‍රයේ දළ සටහනක් අඳින්න.

ඒ නයින්, A සිට B දක්වා පහළට චලිතය සඳහා සෝපානය ගනු ලබන මුළු කාලය සොයන්න.

(*b*) පොළොවට සාපේක්ෂව $u\ \mathrm{km\,h^{-1}}$ ඒකාකාර වේගයකින් උතුරු දිශාවට නැවක් යාත්‍රා කරයි. එක්තරා මොහොතක දී නැවේ සිට, දකුණෙන් නැගෙනහිරට β කෝණයකින්, **නැවේ පෙතෙහි සිට** p km දුරකින් B_1 බෝට්ටුවක් නිරීක්ෂණය කරනු ලැබේ. මෙම මොහොතේ දී ම, B_2 බෝට්ටුවක් නැවේ සිට බටහිරින් q km දුරකින් නිරීක්ෂණය කරනු ලැබේ. බෝට්ටු දෙකම පොළොවට සාපේක්ෂව $v\,(> u)\ \mathrm{km\,h^{-1}}$ ඒකාකාර වේගයෙන් සරල රේඛීය පෙත්වල, නැව අල්ලා ගැනීමේ අපේක්ෂාවෙන් යාත්‍රා කරයි. පොළොවට සාපේක්ෂව බෝට්ටුවල පෙත් නිර්ණය කිරීම සඳහා ප්‍රවේග ත්‍රිකෝණවල දළ සටහන් එකම රූපයක අඳින්න.

පොළොවට සාපේක්ෂව B_1 බෝට්ටුවේ පෙත උතුරෙන් බටහිරට $\beta - \sin^{-1}\left(\frac{u\sin\beta}{v}\right)$ කෝණයක් සාදන බව පෙන්වා, පොළොවට සාපේක්ෂව B_2 බෝට්ටුවේ පෙත සොයන්න.

$\beta = \frac{\pi}{3}$ හා $v = \sqrt{3}u$ යැයි ගනිමු. $3q^2 > 8p^2$ නම්, B_1 බෝට්ටුව B_2 බෝට්ටුවට පෙර නැව අල්ලා ගන්නා බව පෙන්වන්න.

12.

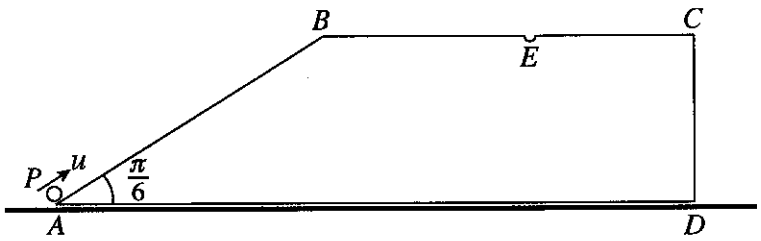

(*a*) $AB = a$ හා $B\hat{A}D = \frac{\pi}{6}$ වන පරිදි වූ රූපයේ දැක්වෙන $ABCD$ ත්‍රපීසියම, ස්කන්ධය $2m$ වූ සුමට ඒකාකාර කුට්ටියක ගුරුත්ව කේන්ද්‍රය තුළින් වූ සිරස් හරස්කඩකි. AD හා BC රේඛා සමාන්තර වන අතර AB රේඛාව එය අඩංගු මුහුණතෙහි උපරිම බෑවුම් රේඛාවකි. AD අයත් මුහුණත සුමට තිරස් ගෙබිමක් මත ඇතිව කුට්ටිය තබනු ලබයි. රූපයේ දැක්වෙන පරිදි ස්කන්ධය m වූ P අංශුවක් A ලක්ෂ්‍යයෙහි තබා, එයට $\overrightarrow{AB}$ දිගේ u ප්‍රවේගයක් දෙනු ලබයි; මෙහි $u^2 = \frac{7ga}{3}$ වේ. කුට්ටියට සාපේක්ෂව P හි මන්දනය $\frac{2g}{3}$ බව පෙන්වා, P අංශුව B කරා ළඟා වන විට, කුට්ටියට සාපේක්ෂව P අංශුවෙහි ප්‍රවේගය සොයන්න.

තව ද $BE = \frac{\sqrt{3}a}{2}$ වන පරිදි කුට්ටියෙහි උඩත් මුහුණතෙහි BC මත වූ E ලක්ෂ්‍යයේ කුඩා සිදුරක් ඇත. කුට්ටියට සාපේක්ෂව චලිතය සැලකීමෙන්, P අංශුව E හි ඇති සිදුරට වැටෙන බව පෙන්වන්න.

(*b*) දිග a වූ සැහැල්ලු අවිතන්‍ය තන්තුවක එක් කෙළවරක් O අචල ලක්ෂ්‍යයකට ද අනෙක් කෙළවර ස්කන්ධය m වූ P අංශුවකට ද ඇඳා ඇත. අංශුව O ට සිරස් ව පහළින් නිශ්චලව එල්ලී තිබෙන අතර එයට විශාලත්වය $u = \sqrt{kag}$ වූ තිරස් ප්‍රවේගයක් දෙනු ලැබේ; මෙහි $2 < k < 5$ වේ. තන්තුව θ කෝණයකින් හැරී තවමත් නොබුරුල්ව තිබෙන විට අංශුවේ v වේගය $v^2 = (k-2)ag + 2ag\cos\theta$ මගින් දෙනු ලබන බව පෙන්වන්න.

මෙම පිහිටීමේ දී තන්තුවේ ආතතිය සොයන්න.

$\theta = \alpha$ වන විට තන්තුව බුරුල් වන බව **අපෝහනය** කරන්න; මෙහි $\cos\alpha = \dfrac{2-k}{3}$ වේ.

13.

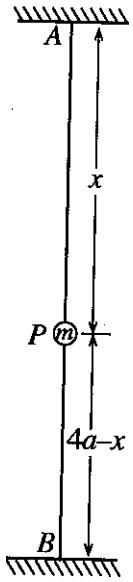

ස්කන්ධය m වූ P අංශුවක් එක එකක ස්වාභාවික දිග a හා මාපාංකය mg වූ සමාන සැහැල්ලු ප්‍රත්‍යාස්ථ තන්තු දෙකක කෙළවර දෙකකට ඇඳා ඇත. එක තන්තුවක නිදහස් කෙළවර A අචල ලක්ෂ්‍යයකට හා අනික් තන්තුවේ නිදහස් කෙළවර A ට සිරස් ව පහළින් $4a$ දුරකින් පිහිටි B අචල ලක්ෂ්‍යයකට ඇඳා ඇත. (රූපය බලන්න.) තන්තු දෙකම නොබුරුල්ව, A ට $\dfrac{5a}{2}$ දුරක් පහළින් අංශුව සමතුලිතව තිබෙන බව පෙන්වන්න.

P අංශුව දැන්, AB හි මධ්‍ය ලක්ෂ්‍යයට ඔසවා එම පිහිටීමේ දී නිසලතාවේ සිට සිරුවෙන් මුදාහරිනු ලැබේ. තන්තු දෙකම නොබුරුල් හා AP තන්තුවේ දිග x වන විට, $\ddot{x} + \dfrac{2g}{a}\left(x - \dfrac{5a}{2}\right) = 0$ බව පෙන්වන්න.

මෙම සමීකරණය $\ddot{X} + \omega^2 X = 0$ ආකාරයෙන් නැවත ලියන්න; මෙහි $X = x - \dfrac{5a}{2}$ හා $\omega^2 = \dfrac{2g}{a}$ වේ.

$\dot{X}^2 = \omega^2(c^2 - X^2)$ සූත්‍රය භාවිතයෙන් මෙම චලිතයේ විස්තාරය c සොයන්න.

P අංශුව එහි පහත් ම පිහිටීමට ළඟා වන මොහොතේ දී PB තන්තුව කපනු ලැබේ. නව චලිතයේ දී $x = a$ වන විට අංශුව එහි උච්චතම පිහිටීමට ළඟා වන බව පෙන්වන්න.

P අංශුව $x = 2a$ හි වූ එහි ආරම්භක පිහිටීමේ සිට පහළට a දුරක් ද ඊළඟට ඉහළට $\dfrac{a}{2}$ දුරක් ද චලනය වීමට ගනු ලබන මුළු කාලය $\dfrac{\pi}{3}\sqrt{\dfrac{a}{2g}}\left(3+\sqrt{2}\right)$ බව තව දුරටත් පෙන්වන්න.

14. (*a*) OAB ත්‍රිකෝණයක් යැයි ද D යනු AB හි මධ්‍ය ලක්ෂ්‍යය යැයි ද E යනු OD හි මධ්‍ය ලක්ෂ්‍යය යැයි ද ගනිමු. F ලක්ෂ්‍යය OA මත පිහිටා ඇත්තේ $OF : FA = 1 : 2$ වන පරිදි ය. O අනුබද්ධයෙන් A හා B හි පිහිටුම් දෛශික පිළිවෙළින් $\mathbf{a}$ හා $\mathbf{b}$ වේ. $\overrightarrow{BE}$ හා $\overrightarrow{BF}$ දෛශික $\mathbf{a}$ හා $\mathbf{b}$ ඇසුරෙන් ප්‍රකාශ කරන්න.

B, E හා F ඒකරේඛීය බව **අපෝහනය** කර, $BE : EF$ අනුපාතය සොයන්න.

$\overrightarrow{BF} \cdot \overrightarrow{DF}$ අදිශ ගුණිතය $|\mathbf{a}|$ හා $|\mathbf{b}|$ ඇසුරෙන් සොයා, $|\mathbf{a}| = 3|\mathbf{b}|$ නම්, $\overrightarrow{BF}$ යන්න $\overrightarrow{DF}$ ට ලම්බ වන බව පෙන්වන්න.

(*b*) Oxy-තලයේ වූ බල පද්ධතියක් පිළිවෙළින් $(-a, 2a)$, $(0, a)$ හා $(-a, 0)$ ලක්ෂ්‍යවල දී ක්‍රියාකරන $3P\mathbf{i} + 2P\mathbf{j}$, $2P\mathbf{i} - P\mathbf{j}$ හා $-P\mathbf{i} + 2P\mathbf{j}$ යන බල තුනෙන් සමන්විත වේ; මෙහි P හා a යනු පිළිවෙළින් නිව්ටන හා මීටරවලින් මනින ලද ධන රාශි වේ. O මූලය වටා, පද්ධතියේ දක්ෂිණාවර්ත ඝූර්ණය, $12Pa$ N m බව පෙන්වන්න.

තව ද පද්ධතිය, විශාලත්වය $5P$ N වූ තනි සම්ප්‍රයුක්ත බලයකට තුල්‍ය වන බව පෙන්වා, එහි දිශාව හා ක්‍රියා රේඛාවේ සමීකරණය සොයන්න.

දැන්, අතිරේක බලයක් පද්ධතියට ඇතුළත් කරනු ලබන්නේ නව පද්ධතිය දක්ෂිණාවර්ත ඝූර්ණය $24Pa$ N m වූ යුග්මයකට තුල්‍ය වන පරිදි ය. අතිරේක බලයෙහි විශාලත්වය, දිශාව හා ක්‍රියා රේඛාවේ සමීකරණය සොයන්න.

15. (*a*) බර W හා දිග $2a$ වූ ඒකාකාර AB දණ්ඩක A කෙළවර රළු තිරස් බිමක් මත හා B කෙළවර සුමට සිරස් බිත්තියකට එරෙහිව තබා ඇත. දණ්ඩ බිත්තියට ලම්බ සිරස් තලයක පිහිටන අතර, එය තිරස සමග θ කෝණයක් සාදයි; මෙහි $\tan\theta = \frac{3}{4}$ වේ. $AC = x$ ලෙස දණ්ඩ මත වූ C ලක්ෂ්‍යයට බර W වූ අංශුවක් සවි කර ඇත. අංශුව සහිත දණ්ඩ සමතුලිතතාවයේ ඇත. දණ්ඩ හා බිම අතර ඝර්ෂණ සංගුණකය $\frac{5}{6}$ වේ. $x \le \frac{3a}{2}$ බව පෙන්වන්න.

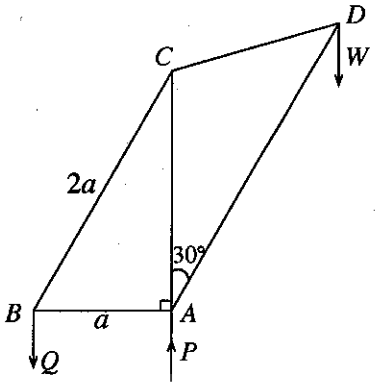

(*b*) යාබද රූපයෙහි පෙන්වා ඇති රාමු සැකිල්ල, AB, BC, AC, CD හා AD සැහැල්ලු දඬු පහක් ඒවායේ කෙළවරවලින් නිදහසේ සන්ධි කර සාදා ඇත. $AB = a$, $BC = 2a$, $AC = CD$ හා $C\hat{A}D = 30°$ බව දී ඇත. බර W වූ භාරයක් D හි එල්ලෙන අතර පිළිවෙළින් A හා B හි දී **රූපයේ දක්වා ඇති දිශාවලට** ක්‍රියාකරන P හා Q සිරස් බලවල ආධාරයෙන් AB තිරස් ව හා AC සිරස් ව රාමු සැකිල්ල සිරස් තලයක සමතුලිතව තිබේ. Q හි අගය W ඇසුරෙන් සොයන්න.

බෝ අංකනය භාවිතයෙන් ප්‍රත්‍යාබල සටහනක් ඇඳ, **ඒ නයින්**, දඬු පහේ ප්‍රත්‍යාබල සොයා, මෙම ප්‍රත්‍යාබල ආතති ද තෙරපුම් ද යන්න ප්‍රකාශ කරන්න.

16. අරය a වූ ඒකාකාර ඝන අර්ධ ගෝලයක ස්කන්ධ කේන්ද්‍රය එහි කේන්ද්‍රයේ සිට $\frac{3}{8}a$ දුරකින් පිහිටන බව පෙන්වන්න.

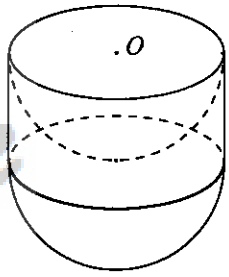

අරය a, උස a හා ඝනත්වය ρ වූ ඒකාකාර ඝන ඍජු වෘත්තාකාර සිලින්ඩරයකින් අරය a වූ අර්ධ ගෝලාකාර කොටසක් කපා ඉවත් කරනු ලැබේ. දැන්, යාබද රූපයේ දැක්වෙන පරිදි සිලින්ඩරයේ ඉතිරි කොටසෙහි වෘත්තාකාර මුහුණතට අරය a හා ඝනත්වය $\lambda\rho$ වූ ඒකාකාර ඝන අර්ධ ගෝලයක වෘත්තාකාර මුහුණත සවි කරනු ලබන්නේ, ඒවායේ සමමිතික අක්ෂ දෙක සම්පාත වන පරිදි ය. මෙලෙස සාදාගනු ලබන S වස්තුවෙහි ස්කන්ධ කේන්ද්‍රය, එහි සමමිතික අක්ෂය මත, ගැටියේ O කේන්ද්‍රයේ සිට $\frac{(11\lambda+3)a}{4(2\lambda+1)}$ දුරකින් පිහිටන බව පෙන්වන්න.

$\lambda = 2$ යැයි ද A යනු S වස්තුවෙහි වෘත්තාකාර ගැටිය මත වූ ලක්ෂ්‍යයක් යැයි ද ගනිමු.

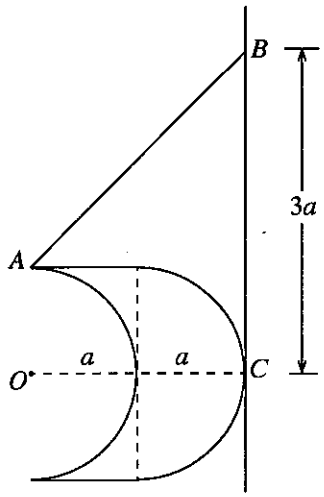

මෙම S වස්තුව රළු සිරස් බිත්තියකට එරෙහිව සමතුලිතව තබා ඇත්තේ, A ලක්ෂ්‍යයට හා සිරස් බිත්තිය මත වූ B අචල ලක්ෂ්‍යයකට ඈඳා ඇති සැහැල්ලු අවිතන්‍ය තන්තුවක ආධාරයෙනි. මෙම සමතුලිත පිහිටීමේ දී S හි සමමිතික අක්ෂය බිත්තියට ලම්බව පිහිටන අතර S හි අර්ධ ගෝලාකාර පෘෂ්ඨය B ලක්ෂ්‍යයට $3a$ දුරක් සිරස් ව පහළින් වූ C ලක්ෂ්‍යයේ දී බිත්තිය ස්පර්ශ කරයි. (යාබද රූපය බලන්න.) O, A, B හා C ලක්ෂ්‍ය බිත්තියට ලම්බ සිරස් තලයක පිහිටයි.

μ යනු බිත්තිය හා S හි අර්ධ ගෝලීය පෘෂ්ඨය අතර ඝර්ෂණ සංගුණකය නම්, $\mu \ge 3$ බව පෙන්වන්න.

17. (*a*) ආයතනයක එක්තරා රැකියාවකට අයදුම් කරන සියලු ම අයදුම්කරුවන් අභියෝග්‍යතා පරීක්ෂණයකට පෙනීසිටීම අවශ්‍ය වේ. මෙම අභියෝග්‍යතා පරීක්ෂණයෙන් A ශ්‍රේණියක් ලබන අය රැකියාව සඳහා තෝරාගනු ලබන අතර, ඉතිරි අයදුම්කරුවන් සම්මුඛ පරීක්ෂණයකට මුහුණ දිය යුතු ය. අයදුම්කරුවන්ගෙන් 60% ක් A ශ්‍රේණි ලබන බව ද ඒ අයගෙන් 40% ක් ගැහැනු අය බව ද සමීක්ෂණයක දී සොයා ගෙන ඇත. සම්මුඛ පරීක්ෂණයට මුහුණ දෙන අයදුම්කරුවන්ගෙන් 10% ක් පමණක් තෝරාගනු ලබන අතර එයින් 70% ක් ගැහැනු අය වෙති.

(i) මෙම රැකියාව සඳහා පිරිමි අයකු තෝරාගනු ලැබීමේ,

(ii) රැකියාවට තෝරාගනු ලැබූ පිරිමි අයකු අභියෝග්‍යතා පරීක්ෂණයට A ශ්‍රේණියක් ලබා තිබීමේ,

සම්භාවිතාව සොයන්න.

(*b*) එක්තරා රෝහලක රෝගීන් 100 දෙනකුගේ ප්‍රතිකාර ලබා ගැනීමට පෙර රැඳී සිටි කාල (මිනිත්තුවලින්) එක් රැස් කරනු ලැබේ. එම එක් එක් කාලයෙන් මිනිත්තු 20ක් අඩු කිරීමෙන් ලැබෙන අන්තර එක එකක් 10න් බෙදීමෙන් ලැබෙන අගයන්ගේ ව්‍යාප්තිය පහත වගුවෙන් දෙයි.

අගයන්ගේ පරාසය	රෝගීන් ගණන
$-2 - 0$	30
$0 - 2$	40
$2 - 4$	15
$4 - 6$	10
$6 - 8$	5

මෙම වගුවෙහි දී ඇති ව්‍යාප්තියෙහි මධ්‍යන්‍යය හා සම්මත අපගමනය නිමානය කරන්න.

ඒ නයින්, රෝගීන් 100 දෙනා රැඳී සිටි කාලවල මධ්‍යන්‍යය μ සහ සම්මත අපගමනය σ නිමානය කරන්න. තව ද $\kappa = \dfrac{\mu - M}{\sigma}$ මගින් අර්ථ දක්වනු ලබන කුටිකතා සංගුණකය κ නිමානය කරන්න; මෙහි M යනු රෝගීන් 100 දෙනා රැඳී සිටි කාලවල මාතය වේ.

* * *

01. ගණිත අභ්‍යුහන මූලධර්මය භාවිතයෙන් , සියලු $n \in Z^+$ සඳහා $\sum_{r=1}^{n} r^3 = \frac{1}{4} n^2 (n+1)^2$ බව සාධනය කරන්න.

$n=1$ විට , ව: පැ: $=1^3=1$ හා ද: පැ: $=\frac{1}{4}\cdot 1^2 (1+1)^2 = 1$ (05)

$\therefore$ $n=1$ විට ප්‍රතිඵලය සත්‍ය වේ.

ඕනෑම $p \in Z^+$ ගෙන $n=p$ විට ප්‍රතිඵලය සත්‍ය යැයි සිතමු.

එනම් , $\sum_{r=1}^{p} r^3 = \frac{1}{4} p^2 (p+1)^2$ (05)

දැන් $\sum_{r=1}^{p+1} r^3 = \sum_{r=1}^{p} r^3 + (p+1)^3$ (05)

$$= \frac{1}{4} p^2 (p+1)^2 + (p+1)^3$$

$$= (p+1)^2 \frac{\left[p^2+4p+4\right]}{4}$$

$$= \frac{1}{4}(p+1)^2 \left(\overline{p+1}+1\right)^2$$ (05)

එනයින් $n=p$ සඳහා ප්‍රතිඵලය සත්‍ය වේ නම් , $n=p+1$ සඳහා ද ප්‍රතිඵලය සත්‍ය වේ. අපි දැනටමත් $n=1$ සඳහා ප්‍රතිඵලය සත්‍ය බව පෙන්වා ඇත. එනයින් ගණිත අභ්‍යුහන මූලධර්මය මගින් සියලු $n \in Z^+$ සඳහා ප්‍රතිඵලය සත්‍ය වේ. (05)

25

02.

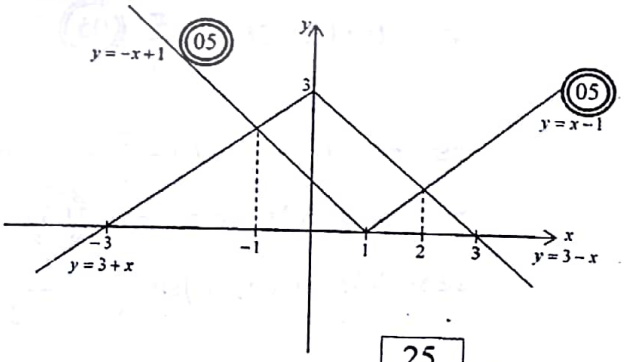

එකම රූප සටහනක $y=3-|x|$ හා $y=|x-1|$ හි ප්‍රස්තාරවල දළ සටහන් අඳින්න. ඒනයින් හෝ අන් අයුරකින් හෝ $|x|+|x-1| \le 3$ අසමානතාව සපුරාලන x හි සියලු ම තාත්ත්වික අගයන් සොයන්න.

ඡේදන ලක්ෂ්‍යවලදී $-x+1=3+x$ හෝ

$x-1=3-x$ (05)

එනම් $x-1$ හෝ $x=2$

තව ද $|x|+|x-1| \le 3$ (05)

$\Leftrightarrow$ $|x-1| \le 3-|x|$

එනයින් , ප්‍රස්තාරයෙන් , (05)

විසඳුම් $-1 \le x \le 2$ තෘප්ත කරන x අගයන් වේ.

25

වෙනත් ක්‍රමයක්

$|x|+|x-1| \le 3$

(i) අවස්ථාව $x \le 0$: $|x|+|x-1| \le 3 \Leftrightarrow -x-(x-1) \le 3$

$\Leftrightarrow$ $-2x+1 \le 3$ (05)

$\Leftrightarrow$ $x \ge -1$

මෙම අවස්ථාව සඳහා විසඳුම් $-1 \le x \le 0$ තෘප්ත කරන x අගයන් වේ.

Scanned by CamScanner

(ii) අවස්ථාව $0 < x \leq 1$

$|x| + |x-1| \leq 3$

$\Leftrightarrow \quad x - (x-1) \leq 3$

$\Leftrightarrow \quad x - (x-1) \leq 3$

$\Leftrightarrow \quad 1 \leq 3$

මෙම අවස්ථාව සඳහා විසඳුම් $0 < x \leq 1$ වේ. (05)

(iii) අවස්ථාව $1 < x$

$|x| + |x-1| \leq 3$

$\Leftrightarrow \quad x + x - 1 \leq 3$

$\Leftrightarrow \quad 2x \leq 4$

$\Leftrightarrow \quad x \leq 2$

$\therefore$ මෙම අවස්ථාව සඳහා විසඳුම් $1 < x \leq 2$ වේ.

එනයින් විසඳුම් $-1 \leq x \leq 2$ තෘප්ත කරන x අගයන් වේ.

03.

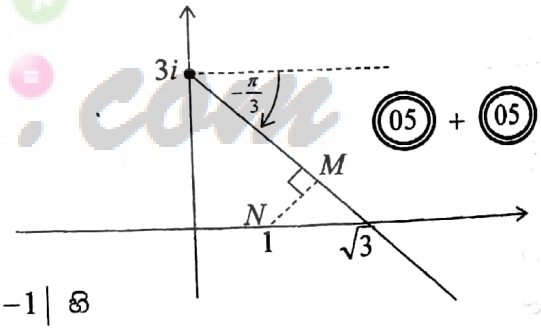

ආගන්ඩ් සටහනක $Arg(z-3i) = -\frac{\pi}{3}$ සපුරාලන z සංකීර්ණ සංඛ්‍යා නිරූපණය කරන ලක්ෂ්‍යවල පථයෙහි දළ සටහනක් අඳින්න.

ඒනයින් හෝ අන් අයුරකින් හෝ $Arg(\bar{z}+3i) = \frac{\pi}{3}$ වන පරිදි $|z-1|$ හි අවම අගය සොයන්න.

$Arg(\bar{z}+3i) = \frac{\pi}{3}$

$\Leftrightarrow \quad Arg\overline{(\bar{z}+3i)} = \frac{\pi}{3}$

$\Leftrightarrow \quad Arg(z-3i) = -\frac{\pi}{3}$ (05)

(05) + (05)

එනයින් $Arg(\bar{z}+3i) = \frac{\pi}{3}$ වන පරිදි $|z-1|$ හි අවම අගය NM දෙනු ලබයි. (05)

මෙහි $NM = (\sqrt{3}-1)\sin\frac{\pi}{3} = \frac{(3-\sqrt{3})}{2}$ (05)

25

04. $\left(x^2 + \frac{3k}{x}\right)^8$ හි ද්විපද ප්‍රසාරණයේ x හා x^4 හි සංගුණක සමාන වේ. k නියතයෙහි අගය සොයන්න.

$$\left(x^2 + \frac{3k}{x}\right)^8 = \sum_{r=0}^{8} {}^8C_r \left(x^2\right)^r \left(\frac{3k}{x}\right)^{8-r} \quad (05)$$

$$= \sum_{r=0}^{8} {}^8C_r (3k)^{8-r} x^{3r-8}$$

$x^1 : 3r - 8 = 1 \Leftrightarrow r = 3$ (05)

Scanned by CamScanner

$x^4 : 3r-8=4 \Leftrightarrow r=4$

දත්තයෙන් ${}^8C_3(3k)^5 = {}^8C_4(3k)^4$ (05)

$\frac{8!}{3!5!}(3)^5 k = \frac{8!}{4!4!}3^4$ (05)

$k=\frac{5}{12}$ (05)

25

05. $\lim_{x\to 0}\frac{1-\cos\left(\frac{\pi x}{4}\right)}{x^2(x+1)}=\frac{\pi^2}{32}$ බව පෙන්වන්න.

$$\lim_{x\to 0}\frac{1-\cos\left(\frac{\pi x}{4}\right)}{x^2(x+1)}=\lim_{x\to 0}\frac{2\sin^2\left(\frac{\pi x}{8}\right)}{x^2(x+1)} \quad (05)$$

$$=\lim_{x\to 0}2\left[\frac{\sin\left(\frac{\pi x}{8}\right)}{\left(\frac{\pi x}{8}\right)}\right]^2\cdot\frac{\pi^2}{64}\cdot\frac{1}{x+1} \quad (05)$$

$$=2\cdot 1\cdot\frac{\pi^2}{64}\cdot\frac{1}{1} \quad (05)\ (05)$$

$$=\frac{\pi^2}{32} \quad (05)$$

25

වෙනත් ක්‍රමයක්

$$\lim_{x\to 0}\frac{1-\cos\left(\frac{\pi x}{4}\right)}{x^2(x+1)}=\lim_{x\to 0}\frac{1-\cos\left(\frac{\pi x}{4}\right)}{x^2(x+1)}\cdot\frac{1+\cos\left(\frac{\pi x}{4}\right)}{1+\cos\left(\frac{\pi x}{4}\right)}$$

$$=\lim_{x\to 0}\frac{\sin^2\left(\frac{\pi x}{4}\right)}{x^2(x+1)\left(1+\cos\left(\frac{\pi x}{4}\right)\right)} \quad (05)$$

$$=\lim_{x\to 0}\left[\frac{\sin\left(\frac{\pi x}{4}\right)}{\left(\frac{\pi x}{4}\right)}\right]^2\cdot\frac{\pi^2}{16}\cdot\frac{1}{x+1}\cdot\frac{1}{1+\cos\left(\frac{\pi x}{4}\right)} \quad (05)$$

$$=1\cdot\frac{\pi^2}{16}\cdot\frac{1}{1}\cdot\frac{1}{2} \quad (05)\ (05)$$

$$=\frac{\pi^2}{32} \quad (05)$$

25

Scanned by CamScanner

06.

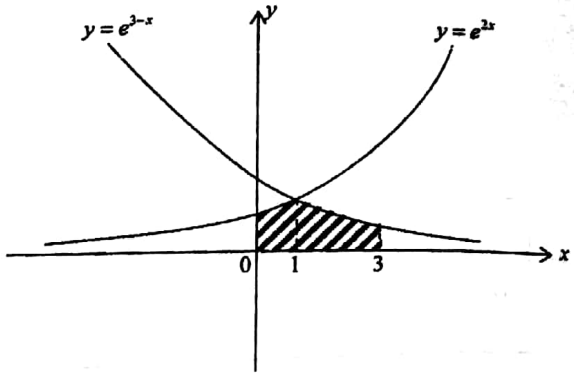

$y=e^{2x}$, $y=e^{3-x}$, $x=0$, $x=3$ හා $y=0$ වක්‍ර මගින් ආවෘත පෙදෙසෙහි වර්ගඵලය , වර්ග ඒකක $\frac{3}{2}\left(e^2-1\right)$ බව පෙන්වන්න.

$$\int_0^1 e^{2x}dx+\int_1^3 e^{3-x}dx=\left.\frac{e^{2x}}{2}\right|_0^1+\left.\frac{e^{3-x}}{(-1)}\right|_1^3 \quad (05)\ (05)\ (05)$$

$$=\frac{e^2}{2}-\frac{1}{2}+(-1)+e^2 \quad (05)$$

$$=\frac{3e^2}{2}-\frac{3}{2}$$

$$=\frac{3}{2}\left(e^2-1\right) \quad (05)$$

25

07. $\frac{\pi}{2}<t<\pi$ සඳහා $x=\ln\left(\tan\frac{t}{2}\right)$ හා $y=\sin t$ පරාමිතික සමීකරණ මගින් C වක්‍රයක් දෙනු ලැබේ. $\frac{dy}{dx}=\cos t\sin t$ බව පෙන්වන්න.

$t=\frac{2\pi}{3}$ ට අනුරූප ලක්ෂ්‍යයෙහි දී C වක්‍රයට ඇඳි ස්පර්ශ රේඛාවෙහි අනුක්‍රමණය $-\frac{\sqrt{3}}{4}$ බව අපෝහනය කරන්න.

$x=\ln\left(\tan\frac{t}{2}\right)$ $\qquad$ $y=\sin t$

$$\frac{dx}{dt}=\frac{1}{\tan\frac{t}{2}}\times\sec^2\frac{t}{2}\times\frac{1}{2} \quad (05) \qquad \frac{dy}{dt}=\cos t \quad (05)$$

$$=\frac{1}{2\cos\frac{t}{2}\sin\frac{t}{2}} \quad (05)$$

$$=\frac{1}{\sin t}$$

දැන් $\frac{dy}{dx}=\frac{\frac{dy}{dt}}{\frac{dx}{dt}}=\cos t\sin t$ (05)

$$\left.\frac{dy}{dx}\right|_{t=\frac{2\pi}{3}}=\cos\frac{2\pi}{3}\sin\frac{2\pi}{3}=-\frac{1}{2}\times\frac{\sqrt{3}}{2}=-\frac{\sqrt{3}}{4} \quad (05)$$

25

08.

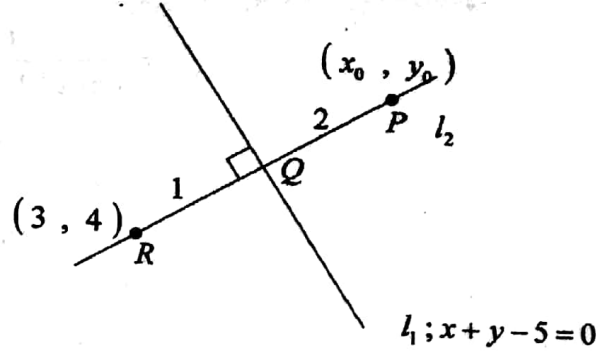

l_1 යනු $x+y-5=0$ සරල රේඛාව යැයි ගනිමු. $P\equiv(3\ ,\ 4)$ ලක්ෂ්‍යය හරහා යන හා l_1 ට ලම්බ වූ l_2 සරල රේඛාවෙහි සමීකරණය සොයන්න.

Q යනු l_1 හා l_2 හි ඡේදන ලක්ෂ්‍යය යැයි ද R යනු $PQ:QR=1:2$ වන පරිදි l_2 මත වූ ලක්ෂ්‍යය යැයි ද ගනිමු. R හි ඛණ්ඩාංක සොයන්න.

Scanned by CamScanner

l_2 හි අනුක්‍රමණය $= -\frac{1}{-1} = 1$ (05)

l_2 සමීකරණය : $y-4=1(x-3)$

$x-y+1=0$ (05)

$Q\equiv(2\ ,\ 3)$ (05)

$R\equiv(x_0\ ,\ y_0)$ යයි ගනිමු.

එවිට

$2=\frac{x_0+6}{3}$ සහ $3=\frac{y_0+8}{3}$ (05)

$\therefore\ x_0=0$ සහ $y_0=1$

$\therefore\ R\equiv(0\ ,\ 1)$ (05)

වෙනත් ක්‍රමයක්

$\frac{QR}{RP}=-\frac{2}{3}$ බැවින් (05)

$R\equiv\left(\frac{-2\times3+2\times3}{3-2}\ ,\ \frac{-2\times4+3\times3}{3-2}\right)$

$=(0\ ,\ 1)$ (05)

25

09. $P\equiv(1\ ,\ 2)$ හා $Q\equiv(7\ ,\ 10)$ යැයි ගනිමු. P හා Q ලක්ෂ්‍ය විෂ්කම්භයක අන්ත ලෙස වූ වෘත්තයෙහි සමීකරණය $S\equiv(x-1)(x-a)+(y-2)(y-b)=0$ වන පරිදි a හා b නියතවල අගයන් ලියා දක්වන්න.

$S'\equiv S+\lambda(4x-3y+2)=0$ යැයි ගනිමු; මෙහි $\lambda\in R$ වේ. P හා Q ලක්ෂ්‍ය $S'=0$ වෘත්තය මත පිහිටන බව පෙන්වා , මෙම වෘත්තය $R\equiv(1\ ,\ 4)$ ලක්ෂ්‍යය හරහා යන පරිදි λ හි අගය සොයන්න.

$a=7$
$b=10$ (05)

$P\equiv(1\ ,\ 2)$ සහ $Q\equiv(7\ ,\ 10)$ යන දෙකම $s=0$ සහ $4x-3y+2=0$ යන දෙකම තෘප්ත කරන බැවින් $s'=0$ වේ. (05) (05)

$\therefore\ P$ සහ Q ලක්ෂ්‍ය $s'=0$ මත පිහිටයි.

$s'=0$ යන්න $R\equiv(1\ ,\ 4)$ හරහා යයි නම් ,

$0+(4-2)\times(4-10)+\lambda(4-12+2)=0$ වේ. (05)

$6\lambda=-12$

$\lambda=-2$ (05)

25

10. $x\neq(2n+1)\frac{\pi}{2}$ සඳහා $\sec^3x+2\sec^2x\tan x+\sec x\tan^2x=\frac{\cos x}{(1-\sin x)^2}$ බව පෙන්වන්න; මෙහි $n\in z$ වේ.

$\sec^3x+2\sec^2x\tan x+\sec x\tan^2x$

$=\frac{1}{\cos^3x}+\frac{2\sin x}{\cos^3x}+\frac{\sin^2x}{\cos^3x}$ (05)

$=\frac{1+2\sin x+\sin^2x}{\cos^3x}$

$=\frac{(1+\sin x)^2}{\cos x(1-\sin^2x)}$ (05)

Scanned by CamScanner

$$= \frac{(1+\sin x)^2}{\cos x(1-\sin x)(1+\sin x)} \quad (05) \quad \because \; n \in z \text{ සඳහා } x \neq (2n+1)\frac{\pi}{2}$$

$$= \frac{(1+\sin x)}{\cos x(1-\sin x)}$$

$$= \frac{1-\sin^2 x}{\cos x(1-\sin x)^2} \quad (05)$$

$$= \frac{\cos x}{(1-\sin x)^2} \quad (05)$$

25

---

11. (a) a , $b \in R$ යැයි ගනිමු. $3x^2-2(a+b)x+ab=0$ සමීකරණයේ විවේචකය a හා b ඇසුරෙන් ලියා දක්වා ඒනයින් මෙම සමීකරණයේ මූල තාත්ත්වික බව පෙන්වන්න.
මෙම මූල α හා β යැයි ගනිමු. a හා b ඇසුරෙන් $\alpha+\beta$ හා $\alpha\beta$ ලියා දක්වන්න.
දැන් $\beta=a+2$ යැයි ගනිමු. $a^2-ab+b^2=9$ බව පෙන්වා $|a| \leq \sqrt{12}$ බව අපෝහනය කර a ඇසුරෙන් b සොයන්න.

(b) $c(\neq 0)$ හා d තාත්ත්වික සංඛ්‍යා යැයි ද $f(x)=x^3+4x^2+cx+d$ යැයි ද ගනිමු. $(x+c)$ මගින් $f(x)$ බෙදූ විට ශේෂය $-c^3$ වේ. තව ද $(x-c)$යන්න $f(x)$හි සාධකයක් වේ. $c=-2$ හා $d=-12$ බව පෙන්වන්න. c හා d හි මෙම අගයන් සඳහා (x^2-4)මගින් $f(x)$ බෙදූ විට ශේෂය සොයන්න.

Maths අපි .com

(a) $3x^2-2(a+b)x+ab=0$

විවේචකය $\Delta = 4(a+b)^2-12(ab)$

$$= 4(a^2+2ab+b^2-3ab) \quad (10)$$

$$= 4(a^2-ab+b^2)$$

$$= 4\left[\left(a-\frac{b}{2}\right)^2+\frac{3b^2}{4}\right] \geq 0 \text{ for all } a \text{ , } b \in R \quad (05) \quad (05)$$

ඒ නයින් , මූල තාත්ත්වික වේ. (05)

$$\alpha+\beta=\frac{2}{3}(a+b) \quad (05) \qquad \alpha\beta=\frac{ab}{3} \quad (05)$$

$$\beta=\alpha+2 \Rightarrow (\beta-\alpha)^2=4 \quad (05)$$

$$\Rightarrow (\beta+\alpha)^2-4\alpha\beta=4 \quad (05)$$

$$\Rightarrow \frac{4}{9}(a+b)^2-\frac{4}{3}ab=4 \quad (05) \quad (05)$$

$$\Rightarrow a^2+2ab+b^2-3ab=9$$

$$\Rightarrow a^2-ab+b^2=9 \quad (05)$$

35

Scanned by CamScanner

$b^2 - ab + a^2 = 9$

$\Rightarrow \left(b - \frac{a}{2}\right)^2 = \frac{a^2}{4} - a^2 + 9$

$= -\frac{3a^2}{4} + 9$

$= \frac{3}{4}\left(12 - a^2\right)$ (10)

$\Rightarrow 12 - a^2 \geq 0$ (05) $\Rightarrow |a| \leq \sqrt{12}$ (05)

$b = \frac{a}{2} \pm \frac{\sqrt{3}}{2}\sqrt{12 - a^2}$ (10)

(b) $f(x) = x^3 + 4x^2 + cx + d$

$f(-c) = -c^3 + 4c^2 - c^2 + d = -c^3$ (05)

$\Rightarrow 3c^2 + d = 0$ -----(1) (05)

$f(c) = c^3 + 4c^2 + c^2 + d = 0$ (05)

$\Rightarrow c^3 + 5c^2 + d = 0$ -----(2) (05)

$(2)-(1)$ මගින් $c^3 + 2c^2 = 0$ ලැබේ.

$\Rightarrow c^2(c+2) = 0$ (05)

$c \neq 0$ නිසා $c = -2$ (05)

$\Rightarrow d = -3c^2 = -12$ (05)

35

දැන් $f(x) = x^3 + 4x^2 - 2x - 12$

$f(x)$ යන්න $x^2 - 4$ මගින් බෙදූ විට ශේෂය $\lambda x + \mu$ ආකාරය ගනී.

එනම් $f(x) = (x^2 - 4)q(x) + \lambda x + \mu$ (05)

$\Rightarrow f(x) = (x-2)(x+2)q(x) + \lambda x + \mu$

$f(2) = 8 = 2\lambda + \mu$ හා (05)

$f(-2) = 0 = -2\lambda + \mu$ (05)

$\Rightarrow \mu = 4$ හා $\lambda = 2$ (05)

$\therefore$ ශේෂය $= 2x + 4$ (05)

25

12. (a) එක එකක පිරිමි ළමයින් තිදෙනකු හා ගැහැණු ළමයින් දෙදෙනෙකු සිටින කණ්ඩායම් දෙකක සාමාජිකයන් අතුරෙන් , සාමාජිකයන් හය දෙනෙකුගෙන් යුත් කමිටුවක් තෝරා ගත යුතුව ඇත්තේ කමිටුවේ සිටින ගැහැණු ළමයින් සංඛ්‍යාව වැඩි කරමින් දෙදෙනකු වන පරිදි ය.

(i) කමිටුවට එක් එක් කණ්ඩායමෙන් සාමාජිකයන් ඉරට්ටේ සංඛ්‍යාවක් තෝරා ගත යුතු නම් ,

(ii) කමිටුවට එක් ගැහැණු ළමයකු පමණක් තෝරා ගත යුතු නම් ,

සෑදිය හැකි එවැනි වෙනත් කමිටු ගණන සොයන්න.

Scanned by CamScanner

(b) $r \in z^+$ සඳහා $f(r)=\dfrac{1}{(r+1)^2}$ සහ $U_r=\dfrac{(r+2)}{(r+1)^2(r+3)^2}$ යැයි ගනිමු.

$r \in z^+$ සඳහා $f(r)-f(r+2)=4U_r$ බව පෙන්වන්න.

ඒනයින් $n \in z^+$ සඳහා $\sum_{r=1}^{n} U_r = \dfrac{13}{144}-\dfrac{1}{4(n+2)^2}-\dfrac{1}{4(n+3)^2}$ බව පෙන්වන්න.

$\sum_{r=1}^{\infty} U_r$ අපරිමිත ශ්‍රේණිය අභිසාරී බව **අපෝහනය** කර එහි ඓක්‍යය සොයන්න.

$n \subset z^+$ සඳහා $t_n = \sum_{r=n}^{2n} U_r$ යැයි ගනිමු.

$\lim_{n\to\infty} t_n = 0$ බව පෙන්වන්න.

(a) (i)

තේරිය හැකි වෙනස් ආකාර ගණන		කමිටු ගණන	
1 කණ්ඩායම	2 කණ්ඩායම		
2	4		
1G 1B	1G 3B	$2\times3\times2\times1=12$	10
2B	1G 3B	${}^3C_2\times2\times1=6$	10
2B	2G 2B	${}^3C_2\times{}^2C_2\times{}^3C_2=\underline{9}$	10
		$\underline{\underline{27}}$	05

$\therefore$ වෙනස් කමිටු ගණන $=27\times2$
$=54$ (10)

45

(ii) 1G 5B
(10) ${}^4C_1\times{}^6C_5=24$ (05)

15

(i) වෙනත් ක්‍රමයක්

1 කණ්ඩායම		2 කණ්ඩායම		කමිටු ගණන	
M (3)	F (2)	M (3)	F (2)		
2		2	2	${}^3C_2\times{}^3C_2\times{}^2C_2=9$	10
2		3	1	${}^3C_2\times{}^3C_3\times{}^2C_1=6$	10
1	1	3	1	${}^3C_1\times{}^2C_1\times{}^3C_3\times{}^2C_1=12$	10
2	2	2		9	
3	1	2		6	05
3	1	1	1	12	

කමිටු ගණන : $9+6+12+9+6+12=54$ (10)

(b) $f(r)-f(r+2)=\dfrac{1}{(r+1)^2}-\dfrac{1}{(r+3)^2}$ (05)

$=\dfrac{4(r+2)}{(r+1)^2(r+3)^2}$ (05)

$=4U_r$ (05)

15

Scanned by CamScanner

එවිට

$$r=1;\quad 4U_1=f(1)-f(3)$$
$$r=2;\quad 4U_2=f(2)-f(4) \qquad (10)$$
$$r=3;\quad 4U_3=f(3)-f(5)$$
$$\vdots$$
$$r=n-2;\quad 4U_{n-2}=f(n-2)-f(n)$$
$$r=n-1;\quad 4U_{n-1}=f(n-1)-f(n+1) \qquad (10)$$
$$r=n;\quad 4U_n=f(n)-f(n+2)$$

$$\sum_{r=1}^{n}U_r=f(1)+f(2)-f(n+1)-f(n+2)$$
$$=\frac{1}{4}+\frac{1}{9}-\frac{1}{(n+2)^2}-\frac{1}{(n+3)^2}$$
$$\therefore\ \sum_{r=1}^{n}U_r=\frac{13}{144}-\frac{1}{4(n+2)^2}-\frac{1}{4(n+3)^2} \qquad (10)$$

40

$n\to\infty$ විට ද.පැ. හි සීමාව $\frac{13}{144}$ (05)

$\therefore\ \sum_{r=1}^{\infty}U_r$ අභිසාරි වන අතර එකතුව $\frac{13}{144}$ (05)

(05)

15

$$t_n=\sum_{r=n}^{2n}U_r$$
$$=\sum_{r=n}^{2n}U_r-\sum_{r=n}^{n-1}U_r \qquad (05)$$

$\sum_{r=1}^{\infty}U_r$ අභිසාරි බැවින්

$$\lim_{n\to\infty}t_n=\lim_{n\to\infty}\sum_{r=1}^{2n}U_r-\lim_{n\to\infty}\sum_{r=1}^{n-1}U_r \qquad (05)$$
$$=\frac{13}{144}-\frac{13}{144} \qquad (05)$$
$$=0 \qquad (05)$$

20

13. (a) $A=\begin{pmatrix}1&1&0\\2&4&-1\end{pmatrix}$ හා $B=\begin{pmatrix}3&2a\\-1&0\\1&3a\end{pmatrix}$ යැයි ගනිමු.

මෙහි $a\in R$ වේ.

$P=AB$ මගින් අර්ථ දැක්වෙන P න්‍යාසය සොයා a හි කිසිදු අගයකට P^{-1} නොපවතින බව පෙන්වන්න.

$P\begin{pmatrix}1\\2\end{pmatrix}=5\begin{pmatrix}2\\1\end{pmatrix}$ නම් $a=2$ බව පෙන්වන්න.

a සඳහා මෙම අගය සහිතව $Q=P+I$ යැයි ගනිමු.

Scanned by CamScanner

මෙහි I යනු ගණය 2 වන ඒකක න්‍යාසයකි.

Q^{-1} ලියා දක්වා $AA^T - \frac{1}{2}R = \left(\frac{1}{5}Q\right)^{-1}$ වන පරිදි R න්‍යාසය සොයන්න.

(b) $z = x + iy$ යැයි ගනිමු. මෙහි x , $y \in R$ වේ.

z හි මාපාංකය $|z|$ හා ප්‍රතිබද්ධය $\bar{z}$ අර්ථ දක්වන්න.

(i) $z\bar{z} = |z|^2$

(ii) $z + \bar{z} = 2\operatorname{Re} z$ හා $z - \bar{z} = 2i\operatorname{Im} z$ බව පෙන්වන්න.

$z \neq 1$ හා $w = \frac{1+z}{1-z}$ යැයි ගනිමු.

$\operatorname{Re} w = \frac{1-|z|^2}{|1-z|^2}$ හා $\operatorname{Im} w \frac{2\operatorname{Im} z}{|1-z|^2}$ බව පෙන්වන්න.

$z = \cos\alpha + i\sin\alpha \ (0 < \alpha < 2\pi)$ නම් $w = i\cot\frac{\alpha}{2}$ බව තවදුරටත් පෙන්වන්න.

(c) ආගන්ඩ් සටහනක A හා B ලක්ෂ්‍ය පිළිවෙලින් $-3i$ හා 4 සංකීර්ණ සංඛ්‍යා නිරූපණය කරයි. C හා D ලක්ෂ්‍ය පළමුවන වෘත්ත පාදකයේ පිහිටන්නේ $ABCD$ රොම්බසයක් හා $B\hat{A}D = \theta$ වන පරිදි ය. මෙහි $\theta = \sin^{-1}\left(\frac{7}{25}\right)$ වේ.

C හා D ලක්ෂ්‍ය මගින් නිරූපණය කරනු ලබන සංකීර්ණ සංඛ්‍යා සොයන්න.

(a) $P = AB = \begin{pmatrix} 1 & 1 & 0 \\ 2 & 4 & -1 \end{pmatrix}\begin{pmatrix} 3 & 2a \\ -1 & 0 \\ 1 & 3a \end{pmatrix} = \begin{pmatrix} 2 & 2a \\ 1 & a \end{pmatrix}$ (10)

10

$\begin{vmatrix} 2 & 2a \\ 1 & a \end{vmatrix} = 2a - 2a = 0$ (05)

$\therefore$ a හි කිසිම අගයක් සඳහා p^{-1} නොපවතී. (05)

10

වෙනත් ක්‍රමයක්

p^{-1} පැවතීම සඳහා (05)

$\begin{pmatrix} 2 & 2a \\ 1 & a \end{pmatrix}\begin{pmatrix} b & c \\ d & e \end{pmatrix} = \begin{pmatrix} 1 & 0 \\ 0 & 1 \end{pmatrix}$ $b, c, d, e \in R$ වන පරිදි පැවතිය යුතු ය.

$\Leftrightarrow$ $2b + 2ad = 1$, $b + ad = 0$, $2c + 2ae = 0$ සහ $c + ae = 1$

මෙය විසංවාදයකි.

$\therefore$ a හි කිසිම අගයක් සඳහා p^{-1} නොපවතී. (05)

10

If $P\begin{pmatrix} 1 \\ 2 \end{pmatrix} = 5\begin{pmatrix} 2 \\ 1 \end{pmatrix}$ නම් $\begin{pmatrix} 2+4a \\ 1+2a \end{pmatrix} = \begin{pmatrix} 10 \\ 5 \end{pmatrix}$ (05)

Scanned by CamScanner

$\Leftrightarrow \quad 2+4a=10$ සහ $1+2a=5$ (05)

$\Leftrightarrow \quad a=2$

10

$a=2$

$$Q=P+I=\begin{pmatrix}2 & 4\\ 1 & 2\end{pmatrix}+\begin{pmatrix}1 & 0\\ 0 & 1\end{pmatrix}=\begin{pmatrix}3 & 4\\ 1 & 3\end{pmatrix} \quad (05)$$

$$\therefore \quad Q^{-1}=\frac{1}{5}\begin{pmatrix}3 & -4\\ -1 & 3\end{pmatrix} \quad (10)$$

15

$$AA^T-\frac{1}{2}R=\left(\frac{1}{5}Q\right)^{-1}$$

$$=5Q^{-1} \quad (05)$$

$$\Leftrightarrow \quad R=2AA^T-10Q^{-1}$$

$$=2\begin{pmatrix}1 & 1 & 0\\ 2 & 4 & -1\end{pmatrix}\begin{pmatrix}1 & 2\\ 1 & 4\\ 0 & -1\end{pmatrix}-10\left(\frac{1}{5}\right)\begin{pmatrix}3 & -4\\ -1 & 3\end{pmatrix} \quad (05)$$

(05)

$$=2\begin{pmatrix}2 & 6\\ 6 & 21\end{pmatrix}-\begin{pmatrix}6 & -8\\ -2 & 6\end{pmatrix}$$

$$=\begin{pmatrix}-2 & 20\\ 14 & 36\end{pmatrix} \quad (05)$$

20

(b) $z=x+iy \qquad x\ ,\ y\in R$

(05) $|z|=\sqrt{x^2+y^2}$ සහ $\bar{z}=x-iy$ (05)

10

(i) $z\bar{z}=(x+iy)(x-iy)=x^2+y^2=|z|^2$ (05)

(ii) $z+\bar{z}=(x+iy)+(x-iy)=2x=2\,\mathrm{Re}\,z$ සහ (05)

$z-\bar{z}=(x+iy)-(x-iy)=2iy=2i\,\mathrm{Im}\,z$ (05)

15

$z\neq 1$ නම් (05) $w=\dfrac{1+z}{1-z}\times\dfrac{1-\bar{z}}{1-\bar{z}}=\dfrac{1-z\bar{z}+z-\bar{z}}{|1-z|^2}$ (05) $=\dfrac{1-|z|^2+2i\,\mathrm{Im}\,z}{|1-z|^2}$ (05)

$$\Rightarrow \quad \mathrm{Re}\,w=\frac{1-|z|^2}{|1-z|^2} \text{ සහ } \mathrm{Im}\,w=\frac{2\,\mathrm{Im}\,z}{|1-z|^2} \quad (05)$$

20

$z=\cos\alpha+i\sin\alpha \quad (0<\alpha<2\pi)$

එවිට $|z|=1 \quad \Leftrightarrow \quad \mathrm{Re}\,w=0$ (05)

$$\therefore \quad w=\frac{2i\,\mathrm{Im}\,z}{|1-z|^2}=\frac{2i\sin\alpha}{(1-\cos\alpha)^2+\sin^2\alpha} \quad (05)$$

(05)

(05)

Scanned by CamScanner

$$= \frac{2i\sin\alpha}{2(1-\cos\alpha)} = i\frac{2\sin\frac{\alpha}{2}\cos\frac{\alpha}{2}}{2\sin^2\frac{\alpha}{2}} = i\cot\frac{\alpha}{2}$$

20

(c)

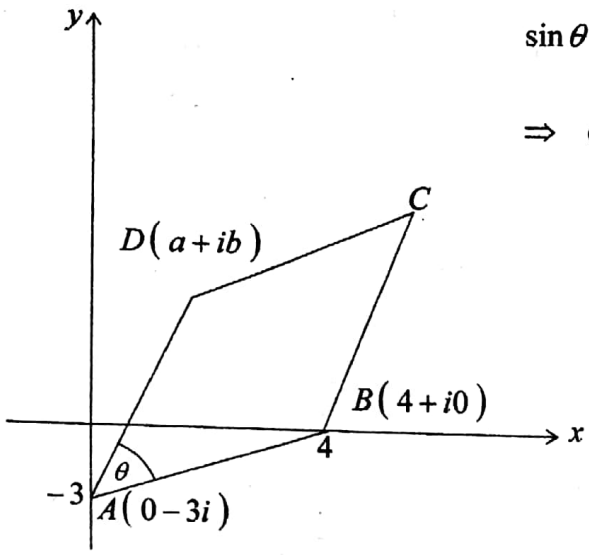

$\sin\theta = \frac{7}{25} \quad \left(0 < \theta < \frac{\pi}{2}\right)$

$\Rightarrow \quad \cos\theta = \frac{24}{25}$

$D \equiv (a\ ,\ b)$ යයි ගනිමු.

A වටා AB වාමාවර්තව භ්‍රමණය කිරීමෙන් AD ගත හැක.

$\therefore \quad a + i(b+3) = (4+3i)(\cos\theta + i\sin\theta)$ (10)

$= (4+3i)\left(\frac{24}{25} + i\frac{7}{25}\right)$

$\Leftrightarrow \quad a + i(b+3) = 3+4i$

$\Leftrightarrow \quad a = 3$ සහ $b = 1$

$\therefore$ D මගින් $3+i$ නිරූපණය කරයි. (05)

$C \equiv (p\ ,\ q)$ නම් $\frac{p+0}{2} = \frac{3+4}{2}$ හා $\frac{q-3}{2} = \frac{1+0}{2}$

$\Rightarrow p = 7$ හා $q = 4$

$\therefore$ c මගින් $7+4i$ නිරූපණය කරයි. (05)

20

14. **(a)** $x \neq -1\ ,\ \frac{1}{3}$ සඳහා $f(x) = \frac{16(x-1)}{(x+1)^2(3x-1)}$ යැයි ගනිමු.

$x \neq -1\ ,\ \frac{1}{3}$ සඳහා $f(x)$ හි ව්‍යුත්පන්නය , $f'(x)$ යන්න

$f'(x) = \frac{-32x(3x-5)}{(x+1)^3(3x-1)^2}$ මගින් දෙනු ලබන බව පෙන්වන්න.

ස්පර්ශෝන්මුඛ හා හැරුම් ලක්ෂ්‍ය දක්වමින් $y = f(x)$ හි ප්‍රස්තාරේ දළ සටහනක් අඳින්න.

ප්‍රස්තාරය භාවිතයෙන් $k(x+1)^2(3x-1) = 16(x-1)$ සමීකරණයට හරියටම එක් මූලයක් පවතින පරිදි $k \in R$ හි අගයන් සොයන්න.

Scanned by CamScanner

(b)

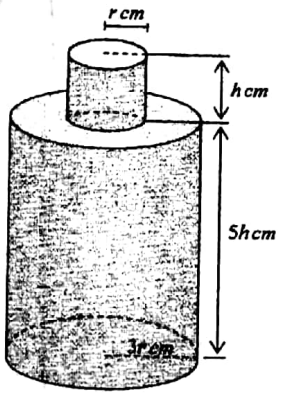

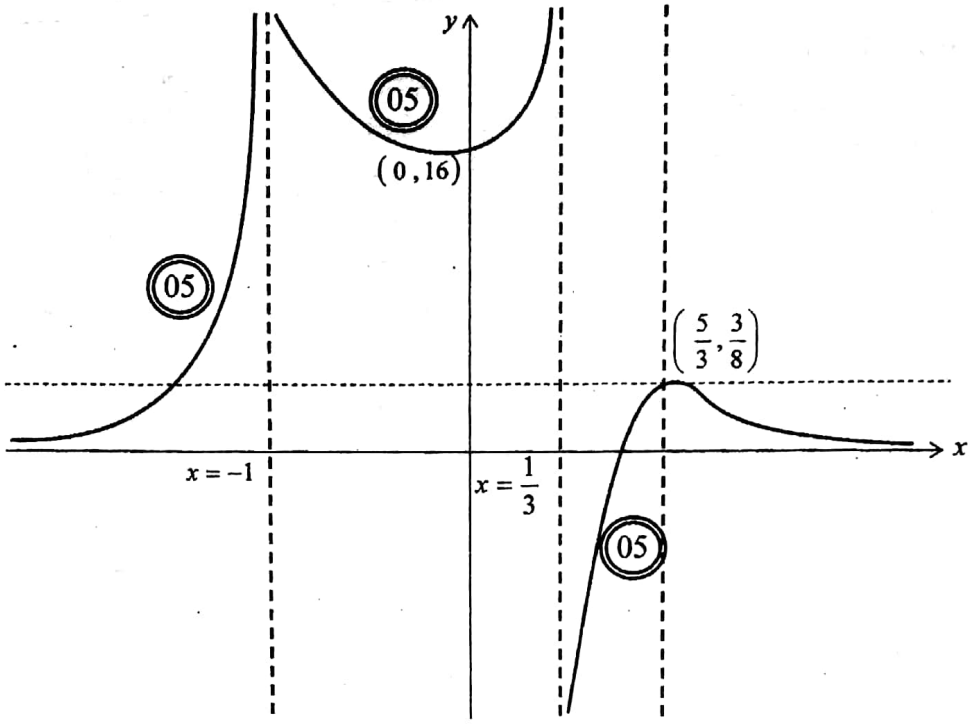

අරය $3r\,cm$ හා උස $5h\,cm$ වන සංවෘත කුහර ඍජු වෘත්ත සිලින්ඩරයක උඩත් මුහුණතින් අරය $r\,cm$ වන තැටියක් ඉවත් කර, අරය $r\,cm$ හා උස $h\,cm$ වන විවෘත කුහර ඍජු වෘත්ත සිලින්ඩරයක් රූපයේ දැක්වෙන පරිදි සවි කර $391\pi\,cm^3$ ක පරිමාවක් සහිත බෝතලයක් සාදා ගත යුතුව ඇත. බෝතලයේ මුළු පෘෂ්ඨ වර්ගඵලය $S\,cm^2$ යන්න $S=\pi r(32h+17r)$ බව දී ඇත. S අවම වන පරිදි r හි අගය සොයන්න.

(a) $x \neq -1,\ \frac{1}{3}$ සඳහා ; $f(x)=\dfrac{16(x-1)}{(x+1)^2(3x-1)}$

එවිට (15)

$$f'(x)=\frac{16(x-1)^2(3x-1)-16(x-1)\left[2(x+1)(3x-1)+3(x+1)^2\right]}{(x+1)^4(3x-1)^2}$$

$$=\frac{16(x+1)\left[(x+1)(3x-1)-2(x-1)(3x-1)-3(x-1)(x+1)\right]}{(x+1)^4(3x-1)^2}$$

$$=\frac{-32x(3x-5)}{(x+1)^3(3x-1)^2};\left(x\neq -1,\ \frac{1}{3}\right)$$ (10)

25

තිරස් ස්පර්ශෝන්මුඛ : $\lim_{x\to\pm\infty} f(x)=\infty$ එවිට $y=0$ (05)

$\lim_{x\to -1}\pm f(x)=\infty$, $\lim_{x\to \frac{1}{3}^-} f(x)=\infty$ සහ $\lim_{x\to \frac{1}{3}^+} f(x)=-\infty$

සිරස් ස්පර්ශෝන්මුඛ : $x=-1$ සහ $x=\frac{1}{3}$

හැරුම් ලක්ෂ්‍යවලදී $f'(x)=0 \Leftrightarrow x=0$ හෝ $x=\frac{5}{3}$ (05)

	$-\infty<x<-1$	$-1<x<0$	$o<x<\frac{1}{3}$	$\frac{1}{3}<x<\frac{5}{3}$	$\frac{5}{3}<x<\infty$
$f'(x)$ ලකුණ	$(+)$	$(-)$	$(+)$	$(+)$	$(-)$
	f ඒකවිධ ලෙස වැඩිවේ.	f ඒකවිධ ලෙස අඩුවේ.	f ඒකවිධ ලෙස වැඩිවේ.	f ඒකවිධ ලෙස වැඩිවේ.	f ඒකවිධ ලෙස අඩුවේ.
	(05)	(05)	(05)	(05)	(05)

හැරුම් ලක්ෂ්‍ය : $(0\ ,\ 16)$ ස්ථානීය අවමයක් සහ $\left(\frac{5}{3}\ ,\ \frac{3}{8}\right)$ ස්ථානීය උපරිමයක් (05) (05)

Scanned by CamScanner

60

$$k(x+1)^2(3x-1)=16(x-1)$$

$$\Leftrightarrow \quad k=\frac{16(x-1)}{(x+1)^2(3x-1)}$$

05

$k\le 0$ හෝ $\frac{3}{8}<k<16$ එනම් පමණක් දෙන ලද සමීකරණයට හරියටම එක් මූලයක් පමණක් පවතී.

15

(b) පරිමාව : $391\pi=\pi(3r)^2(5h)+\pi r^2 h$ 10

$$\Rightarrow \quad 391=46r^2h$$

$$\Rightarrow \quad h=\frac{17}{2r^2}\ ,\ (r>0)$$ 05

පෘෂ්ඨීක වර්ගඵලය : $S=\pi r(32h+17r)$

$$=17\pi\left(\frac{16}{r}+r^2\right)$$ 05

05 $\frac{dS}{dr}=17\pi\left(\frac{16}{r^2}+2r\right)=\frac{34\pi(r^3-8)}{r^2}$ 05

$$\frac{dS}{dr}=0 \quad \Leftrightarrow \quad r=2$$

$0<r<2$ විට දී $\frac{dS}{dr}<0$ 05 සහ $r>2$ විටදී $\frac{dS}{dr}>0$ 05

$\therefore$ $r=2$ විට දී S අවම වේ. 05

50

Scanned by CamScanner

15. (a) (i) x^2 , x^1 හා x^0 හි සංගුණක සැසඳීමෙන්

සියලු $x \in R$ සඳහා $Ax^2(x-1)+Bx(x-1)+C(x-1)-Ax^3=1$

වන පරිදි A , B හා C නියතවල අගයන් සොයන්න.

ඒනයින් , $\dfrac{1}{x^3(x-1)}$ යන්න භින්න භාග වලින් ලියා දක්වා

$\displaystyle\int \frac{1}{x^3(x-1)}dx$ සොයන්න.

(ii) කොටස් වශයෙන් අනුකලනය භාවිතයෙන් $\int x^2 \cos 2x dx$ සොයන්න.

(b) $\theta = \tan^{-1}(\cos x)$ ආදේශය භාවිතයෙන් ,

$\displaystyle\int_0^a \frac{\sin x}{\sqrt{1+\cos^2 x}}dx = 2\ln\left(1+\sqrt{2}\right)$ බව පෙන්වන්න.

a නියතයක් වන $\displaystyle\int_0^a f(x)dx = \int_0^a f(a-x)dx$ සූත්‍රය භාවිතයෙන් ,

$\displaystyle\int_0^\pi \frac{x\sin x}{\sqrt{1+\cos^2 x}}dx$ සොයන්න.

(a) (i) $Ax^2(x-1)+Bx(x-1)+C(x-1)-Ax^3=1$

සංගුණක සැසඳීමෙන් :

$x^2 \ : \ -A+B=0$ (05)

$x^1 \ : \ -B+C=0$ (05)

$x^0 \ : \ -C=1$ (05)

$A=-1$, $B=-1$ and $C=-1$ (05)

20

$1=-x^2(x-1)-x(x-1)-(x-1)+x^3$

$\therefore \dfrac{1}{x^3(x-1)}$ භින්න භාග ඇසුරින්

$\dfrac{1}{x^3(x-1)} = -\dfrac{1}{x}-\dfrac{1}{x^2}-\dfrac{1}{x^3}+\dfrac{1}{x-1}$ ලෙස වේ. (05)

එනයින් $\displaystyle\int \frac{1}{x^3(x-1)}dx = -\int\frac{1}{x}dx-\int\frac{1}{x^2}dx-\int\frac{1}{x^3}dx+\int\frac{1}{x-1}dx$

$= -\ln|x|+\dfrac{1}{x}+\dfrac{1}{2x^2}+\ln|x-1|+C$ (05)

(05) (05) (05) (05)

මෙහි C යනු අභිමත නියතයක් වේ.

30

(ii) $\displaystyle\int x^2\cos 2x dx = \frac{x^2\sin 2x}{2}-\frac{1}{2}\int 2x\sin 2x dx$ (05) (05)

Scanned by CamScanner

$$= \frac{x^2 \sin 2x}{2} + \frac{x \cos 2x}{2} - \frac{1}{2}\int \cos 2x dx$$ (05) (05)

$$= \frac{x^2 \sin 2x}{2} + \frac{x \cos 2x}{2} - \frac{\sin 2x}{4} + C$$ (05)

මෙහි C යනු අභිමත නියතයක් වේ. (05)

30

(b) $\theta = \tan^{-1}(\cos x); -\frac{\pi}{2} < \theta < \frac{\pi}{2}$

$\tan\theta = \cos x \Rightarrow \sec^2\theta \, d\theta = -\sin x \, dx$ (05)

$x = 0 \Rightarrow \theta = \tan^{-1}(1) \Rightarrow \theta = \frac{\pi}{4}$ (05)

$x = \pi \Rightarrow \theta = \tan^{-1}(-1) \Rightarrow \theta = -\frac{\pi}{4}$ (05)

$$\int_0^{\pi} \frac{\sin x}{\sqrt{1+\cos^2 x}} dx = -\int_{\frac{\pi}{4}}^{-\frac{\pi}{4}} \frac{\sec^2\theta}{\sqrt{\sec^2\theta}} d\theta = \int_{-\frac{\pi}{4}}^{\frac{\pi}{4}} \sec\theta \, d\theta$$ (05) (05) (05)

$$\left(\sqrt{\sec^2\theta} = \sec\theta \text{ as } -\frac{\pi}{2} < \theta < \frac{\pi}{2}\right)$$

$$= \int_{-\frac{\pi}{4}}^{\frac{\pi}{4}} \frac{\sec\theta(\sec\theta + \tan\theta)}{(\sec\theta + \tan\theta)} d\theta$$ (05)

$$= \ln|\sec\theta + \tan\theta| \Big|_{-\frac{\pi}{4}}^{\frac{\pi}{4}}$$ (05)

$$= \ln(\sqrt{2}+1) - \ln(\sqrt{2}-1)$$ (05)

$$= \ln\left(\frac{(\sqrt{2}+1)(\sqrt{2}+1)}{(\sqrt{2}-1)(\sqrt{2}-1)}\right)$$

$$= 2\ln(\sqrt{2}+1)$$ (05)

50

$$I = \int_0^{\pi} \frac{x \sin x}{\sqrt{1+\cos^2 x}} dx = \int_0^{\pi} \frac{(\pi - x)\sin(\pi - x)}{\sqrt{1+\cos^2(\pi - x)}} dx$$ (05)

$$= \pi \int_0^{\pi} \frac{\sin x}{\sqrt{1+\cos^2 x}} dx - \int_0^{\pi} \frac{x \sin x}{\sqrt{1+\cos^2 x}} dx$$ (05)

$\Rightarrow I = \pi \left[2\ln(\sqrt{2}+1)\right] - 1$ (05)

$\Rightarrow 2I = 2\pi \ln(\sqrt{2}+1)$

$\Rightarrow I = \pi \ln(\sqrt{2}+1)$ (05)

20

Scanned by CamScanner

16.

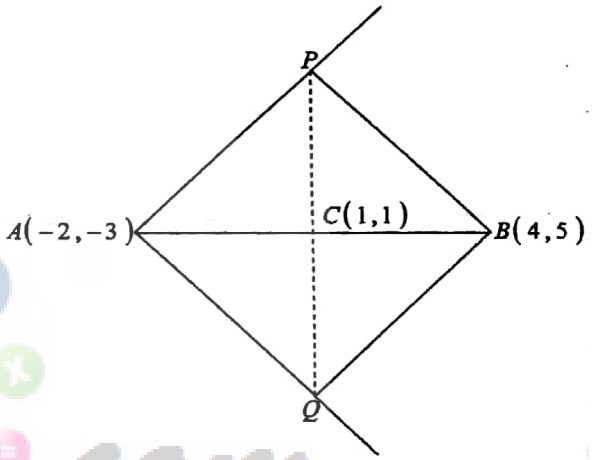

$A \equiv (-2\ ,\ -3)$ හා $B \equiv (4\ ,\ 5)$ යැයි ගනිමු. AB රේඛාව සමඟ l_1 හා l_2 රේඛා එක එකක් සාදන සුළු කෝණය $\frac{\pi}{4}$ වන පරිදි A ලක්ෂ්‍යය හරහා යන l_1 හා l_2 රේඛාවල සමීකරණය සොයන්න.

P හා Q ලක්ෂ්‍ය පිළිවෙලින් l_1 හා l_2 මත ගෙන ඇත්තේ $APBQ$ සමචතුරස්‍රයක් වන පරිදි ය. PQ හි සමීකරණය සොයා P හා Q හි ඛණ්ඩාංක සොයන්න.
තව ද A , P , B හා Q ලක්ෂ්‍ය හරහා යන S වෘත්තයේ සමීකරණය සොයන්න.
$\lambda > 1$ යැයි ගනිමු.
$R \equiv (4\lambda\ ,\ 5\lambda)$ ලක්ෂ්‍යය , S වෘත්තයට පිටතින් පිහිටන බව පෙන්වන්න.
R ලක්ෂ්‍යයේ සිට S වෘත්තයට ඇඳි ස්පර්ශකවල ස්පර්ශ ජ්‍යායේ සමීකරණය සොයන්න.
$\lambda\ (>1)$ විචලනය වන විට , මෙම ස්පර්ශ ජ්‍යායන් අචල ලක්ෂ්‍යයක් හරහා යන බව පෙන්වන්න.

$$\tan\frac{\pi}{4} = \left|\frac{m-\frac{4}{3}}{1+\frac{4m}{3}}\right| \quad (10)$$

$$\Rightarrow \left(m-\frac{4}{3}\right)^2 = \left(1+\frac{4m}{3}\right)^2 \quad (05)$$

$$\Rightarrow 7m^2+48m-7=0$$

$$\Rightarrow (7m-1)(m+7)=0$$

$$\Rightarrow m=\frac{1}{7}\ or\ m=-7$$

(05) (05)

∴ අවශ්‍ය සමීකරණය වන්නේ

(i) $y+3=\frac{1}{7}(x+2) \Rightarrow x-7y-19=0$ (10)

සහ

(ii) $y+3=-7(x+2) \Rightarrow 7x+y+17=0$ (10)

45

---

l_1 යනු $x-7y-19=0$ රේඛාව සහ අනෙක l_2 යැයි ගනිමු.

PQ හි සමීකරණය: $y-1=-\frac{3}{4}(x-1) \Rightarrow 3x+4y-7=0$ (10)

l_1 සහ PQ හි ඡේදන ලක්ෂ්‍යය: $P=(5\ ,\ -2)$ (05)

$Q=(x_0\ ,\ y_0)$ නම් ,

$$\frac{5+x_0}{2}=1 \Rightarrow x_0=-3 \quad (05)$$

$$\frac{-2+y_0}{2}=1 \Rightarrow y_0=4$$

$$Q \equiv (-3\ ,\ 4) \quad (05)$$

25

Scanned by CamScanner

A , P , B හා Q ලක්ෂ්‍ය හරහා යන වෘත්තය AB විෂ්කම්භය ලෙස ඇති වෘත්තය වේ. (10)

$(y-5)(y+3)+(x-4)(x+2)=0 \Rightarrow x^2+y^2-2x-2y-23=0$ (10)

20

$CR^2=(4\lambda-1)^2+(5\lambda-1)^2$ හා වෘත්තයේ අරය 5 වේ. (10)

දැන් $CR^2-25=(4\lambda-1)^2+(5\lambda-1)^2-25$ (05)

$=41\lambda^2-18\lambda-2$

$=(\lambda-1)(41\lambda+23)>0 \; as \; \lambda>1$ (10)

$\therefore$ R ලක්ෂ්‍යය වෘත්තයට පිටතින් පිහිටයි. (05)

30

අවශ්‍ය ස්පර්ශ ජ්‍යායේ සමීකරණය

$x(4\lambda)+y(5\lambda)-(x+4\lambda)-(y+5\lambda)-23=0$ (10)

$(-x-y-23)+\lambda(4x+5y-9)=0$ (05)

$\therefore$ ස්පර්ශ ජ්‍යාය $4x+5y-9=0$ හා $x+y+23=0$ ඊබාවල ඡේදන ලක්ෂ්‍යය හරහා යයි. (10)

එය අචල ලක්ෂ්‍යයක්. (05)

30

---

17. (a) $0 \le \theta \le \pi$ සඳහා $\cos 2\theta+\cos 3\theta=0$ විසඳන්න. $\cos\theta$ ඇසුරෙන් $\cos 2\theta$ හා $\cos 3\theta$ ලියා දක්වා , $\cos 2\theta+\cos 3\theta=4t^3+2t^2-3t-1$ බව පෙන්වන්න. මෙහි $t=\cos\theta$ වේ.

ඒනයින් $4t^3+2t^2-3t-1=0$ සමීකරණයෙහි මූල තුන ලියා දක්වා $4t^2-2t-1=0$ සමීකරණයෙහි මූල $\cos\frac{\pi}{5}$ හා $\cos\frac{3\pi}{5}$ බව පෙන්වන්න.

(b) ABC ත්‍රිකෝණයක් යැයි ද D යනු $BD:DC=m:n$ වන පරිදි BC මත වූ ලක්ෂ්‍යය යැයි ද ගනිමු. මෙහි m , $n>0$ වේ.

$B\hat{A}D=\alpha$ හා $D\hat{A}C=\beta$ බව දී ඇත.

BAD හා DAC ත්‍රිකෝණ සඳහා සයින් නීතිය භාවිතයෙන් $\frac{mb}{nc}=\frac{\sin\alpha}{\sin\beta}$ බව පෙන්වන්න.

මෙහි $b=AC$ හා $c=AB$ වේ.

ඒ නයින් $\frac{mb-nc}{mb+nc}=\tan\left(\frac{\alpha-\beta}{2}\right)\cot\left(\frac{\alpha+\beta}{2}\right)$ බව පෙන්වන්න.

(c) $2\tan^{-1}\left(\frac{1}{3}\right)+\tan^{-1}\left(\frac{4}{3}\right)=\frac{\pi}{2}$ බව පෙන්වන්න.

Scanned by CamScanner

(a) $0 \le \theta \le \pi$ සඳහා $\cos 3\theta = -\cos 2\theta = \cos(\pi - 2\theta)$ (05) (05)

$3\theta = 2n\pi \pm (\pi - 2\theta)$, $n \in z$ (05)

$5\theta = 2n\pi + \pi$, $n \in z$ or $\theta = 2n\pi - \pi$, $n \in z$

$0 \le \theta \le \pi$ බැවින් විසඳුම් $\theta = \pi$, $\frac{\pi}{5}$ හා $\frac{3\pi}{5}$ (05) (05) (05)

30

---

(05) (05)

$\cos 2\theta = 2\cos^2\theta - 1$ *and* $\cos 3\theta = 4\cos^3\theta - 3\cos\theta$

$\therefore \quad \cos 2\theta + \cos 3\theta = 4\cos^3\theta + 2\cos^2\theta - 3\cos\theta - 1$

$= 4t^3 + 2t^2 - 3t - 1$, මෙහි $t = \cos\theta$ (10)

20

$\therefore \quad 4t^3 + 2t^2 - 3t - 1 = 0$ හි මූලයන් $\cos\pi$, $\cos\frac{\pi}{5}$ හා $\frac{3\pi}{5}$ (10)

$\cos\pi = -1 \Rightarrow t = 1$ යනු $4t^3 + 2t^2 - 3t - 1$ හි සාධකයකි.

$\Rightarrow 4t^3 + 2t^2 - 3t - 1 = (t+1)(4t^3 - 2t - 1) = 0$ (10)

$\Rightarrow 4t^2 - 2t - -1 = 0$ හි මූලයන් $\cos\frac{\pi}{5}$ හා $\frac{3\pi}{5}$ (05)

$t = \frac{2 \pm \sqrt{2^2 + 4 \times 4 \times 1}}{2 \times 4} = \frac{1 \pm \sqrt{5}}{4}$ (05)

$\cos\frac{3\pi}{5} < 0$ බැවින් $\cos\frac{3\pi}{5} = \frac{1 - \sqrt{5}}{4}$ (05)

35

(b)

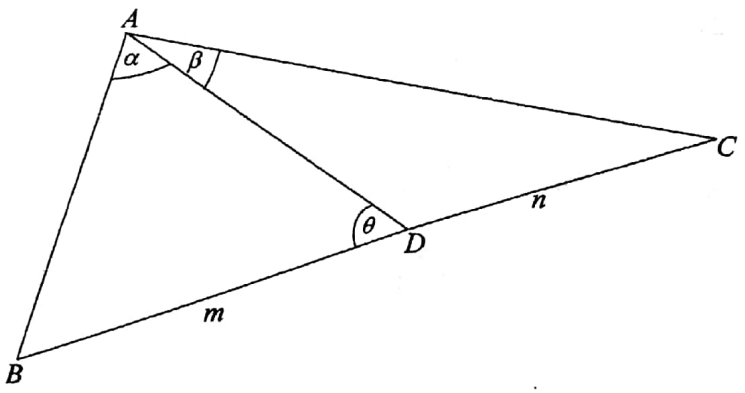

$B\hat{D}A = \theta$ යැයි ගනිමු.

සයින් නීතිය භාවිතයෙන් :

$BAD\,\Delta : \frac{BD}{\sin\alpha} = \frac{c}{\sin\theta}$ (10)

$ADC\,\Delta : \frac{DC}{\sin\beta} = \frac{b}{\sin(\pi - \theta)}$ (10)

Scanned by CamScanner

$$\Rightarrow \frac{(BD)\sin\beta}{(DC)\sin\alpha} = \frac{c}{b}$$

$$\Rightarrow \frac{mb}{nc} = \frac{\sin\alpha}{\sin\beta} \quad (05)$$

$$mb = nc\frac{\sin\alpha}{\sin\beta}$$

$$\Rightarrow \frac{mb-nc}{mb+nc} = \frac{nc\frac{\sin\alpha}{\sin\beta} - nc}{nc\frac{\sin\alpha}{\sin\beta} + nc}$$

$$= \frac{\sin\alpha - \sin\beta}{\sin\alpha + \sin\beta}$$

$$= \frac{2\cos\left(\frac{\alpha+\beta}{2}\right)\sin\left(\frac{\alpha-\beta}{2}\right)}{2\sin\left(\frac{\alpha+\beta}{2}\right)\cos\left(\frac{\alpha-\beta}{2}\right)} \quad (05)\ (05)$$

$$= \tan\left(\frac{\alpha-\beta}{2}\right)\cot\left(\frac{\alpha+\beta}{2}\right) \quad (05)$$

20

(c) $\tan^{-1}\left(\frac{1}{3}\right) = \gamma$ හා $\tan^{-1}\left(\frac{4}{3}\right) = \delta$ යැයි ගනිමු. $0 < \delta, \gamma < \frac{\pi}{2}$

(05) $2\gamma + \delta = \frac{\pi}{2} \Leftrightarrow 2\gamma = \frac{\pi}{2} - \delta$

$$\Leftrightarrow \tan(2\gamma) = \tan\left(\frac{\pi}{2} - \delta\right)$$

($\frac{\pi}{2} - \delta$ සුළු කෝණයක් බැවින් , 2γ ද සුළු කෝණයකි.)

$$\tan 2\gamma = \frac{2\tan\gamma}{1-\tan^2\gamma} = \frac{2\times\frac{1}{3}}{1-\frac{1}{9}} = \frac{3}{4} \quad (05)$$

$$\tan\left(\frac{\pi}{2} - \delta\right) = \cot\delta = \frac{3}{4} \quad (05)$$

$$\therefore\ 2\gamma + \delta = \frac{\pi}{2} \quad (05)$$

20

Scanned by CamScanner

1.

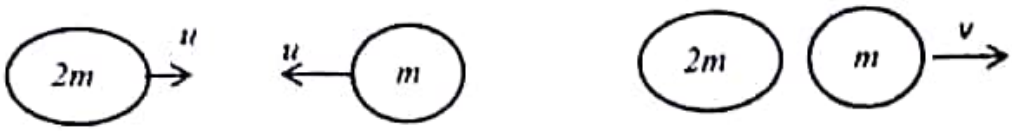

සුමට තිරස් මේසයක් මත එකම සරල රේඛාවක් දිගේ එකිනෙකා දෙසට එකම u වේගයෙන් චලනය වෙමින් තිබෙන, ස්කන්ධ පිළිවෙළින් $2m$ හා m වූ A හා B අංශු දෙකක් සරල ලෙස ගැටේ. ගැටුමෙන් මොහොතකට පසු A අංශුව නිශ්චලතාවට පැමිණෙයි. ප්‍රතාගති සංගුණකය $\frac{1}{2}$ බව ද ගැටුම නිසා B මත යොදන ආවේගයෙහි විශාලත්වය $2mu$ බව ද පෙන්වන්න.

පද්ධතියට $\underline{I} = \Delta(m\underline{v})$ යෙදීමෙන්

$\rightarrow \quad 0 = [2m(0) + mv] - [2mu - mu]$ (5)

$\Rightarrow mv = mu.$

$\Rightarrow v = u$ (5)

නිව්ටන්ගේ ප්‍රතාගති නියමය යෙදීමෙන්: $v - 0 = -e(-u - u)$ (5)

$u = e\,(2u)$

$e = \frac{1}{2}.$ (5)

B සඳහා $\underline{I} = \Delta(m\underline{v})$ යෙදීමෙන්:

$\longrightarrow$ ආවේගය $= mv - m(-u)$

$= mu + mu = 2mu.$ (5)

25

Scanned by CamScanner

2.

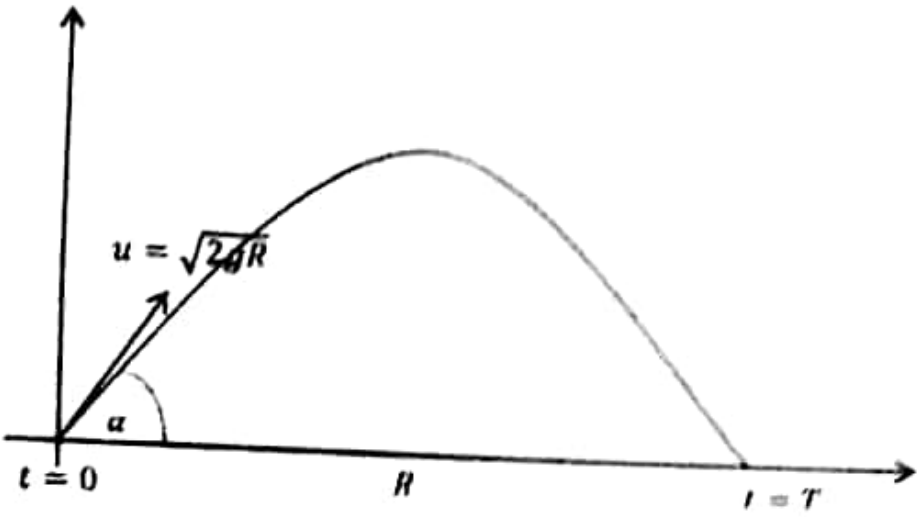

[illegible] $\alpha\left(0 < \alpha < \frac{\pi}{2}\right)$ [illegible] $u = \sqrt{2gR}$ [illegible] R [illegible] $\frac{\pi}{3}$ [illegible].

$s = ut + \frac{1}{2}at^2$ [illegible], [illegible] T:

↑ $0 = (u \sin \alpha)T - \frac{1}{2} gT^2 \Rightarrow T = \frac{2u \sin\alpha}{g}$ (5)

→ $R = (u \cos\alpha).\ T = \frac{2u^2 \sin\alpha \cos\alpha}{g}$ (5)

$R = 2R \sin 2\alpha;\ \ \sin 2\alpha = \frac{1}{2}$ (5)

$2\alpha = \frac{\pi}{6}; \frac{5\pi}{6}$

[illegible]:

$\alpha_1 = \frac{\pi}{12}$ [illegible] $\alpha_2 = \frac{5\pi}{12}$ (5)

$\therefore\ \alpha_2 - \alpha_1 = \frac{\pi}{12}(5 - 1) = \frac{\pi}{3}$ (5)

Scanned by CamScanner

3.

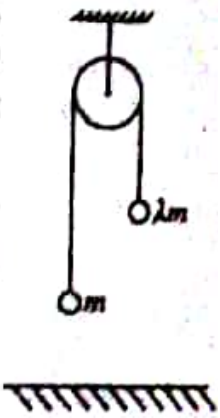

ස්කන්ධය m වූ P අංශුවක් හා ස්කන්ධය λm වූ Q අංශුවක් අචල, සුමට කප්පියක් උඩින් යන සැහැල්ලු අවිතන්‍ය තන්තුවක දෙකෙළවරට ඇඳා ඇත. රූපයේ දැක්වෙන පරිදි, තන්තුව කදව ඇතිව, පද්ධතිය නිශ්චලතාවයේ සිට ශූන්‍ය තරිඳු ලබයි. P අංශුව $\frac{g}{2}$ ත්වරණයකින් පහළට චලනය වේ. $\lambda = \frac{1}{3}$ බව පෙන්වන්න.

P අංශුව සිරස් ඉහලකට ප්‍රවේගය v වෙගයෙන් ගැටෙමි නම් හා Q අංශුව කිසිවෙකත් කප්පිය කරා ළඟා නොවේ නම්, P අංශුව බිම වැටුණු මොහොතේ සිට Q අංශුව උපරිම උසට ළඟා වීමට ගන්නා කාලය සොයන්න.

.....

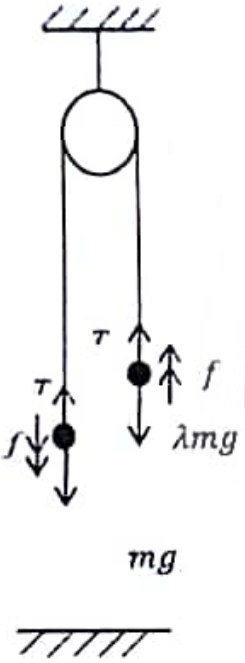

$\underline{F} = m\underline{a}$ යෙදීමෙන්

P සඳහා: ↓ $mg - T = m\left(\frac{g}{2}\right)$ ---------- (1) (5)

Q සඳහා: ↑ $T - \lambda mg = \lambda m\left(\frac{g}{2}\right)$ ---------- (2) (5)

$(1) + (2) \Rightarrow (1-\lambda)mg = (1+\lambda)m(g/2)$ (5)

$\Rightarrow \quad 2(1-\lambda) = (1+\lambda)$

$\lambda = \frac{1}{3}.$ (5)

Q ට, එහි උපරිම උසට ළඟා වීමට ගතවන කාලය T යන්න $0 = v - gT$ මගින් දෙනු ලබයි.

$\Rightarrow T = \frac{v}{g}$ (5)

Scanned by CamScanner

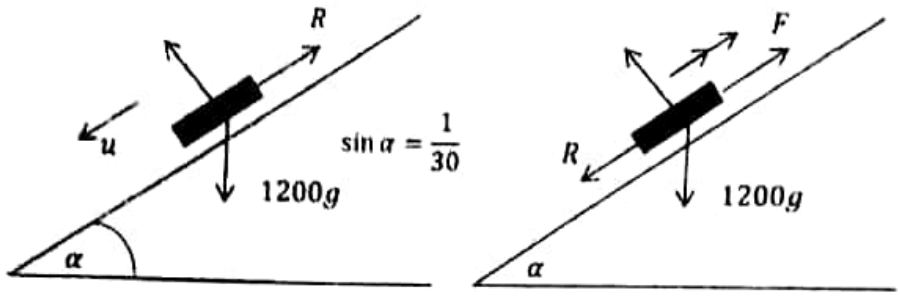

4 ස්කන්ධය 1200 kg වූ කාරයක් එක්තිව ඉඳා විරාමිත කර තිරසට α කෝණයක් ආනත වූ කඳු පාරක් දිගේ පහළට යම් නියත වේගයකින් චලනය වේ; මෙහි $\sin\alpha = \frac{1}{30}$ වේ. ගුරුත්වජ ත්වරණය $g = 10\ m\,s^{-2}$ ලෙස ගනිමින් කාරයේ චලිතයට ප්‍රතිරෝධය නිව්ටන වලින් සොයන්න.

කාරය, එකී ප්‍රතිරෝධයටම යටත්ව $\frac{1}{6}\ m\,s^{-2}$ ත්වරණයක් සහිත ව එම පාරේ දිගේ ඉහළට යමින් කාන්ත වීම, එහි වේගය $15\ m\,s^{-1}$ වන මොහොතෙහි දී එන්ජිමේ ජවය කිලෝවොට් වලින් සොයන්න.

R ප්‍රතිරෝධය පමණක් යටතේ මෝටර් රථය පහළට චලනය වන විට,

$\underline{F} = m\underline{a}$ යෙදීමෙන්

↙ $1200\,g\,\sin\alpha - R = 0$ (5)

$\Rightarrow \quad R = 1200(10)\left(\frac{1}{30}\right) = 400\ N.$ (5)

මෝටර් රථය ඉහළට චලනය වන විට, එහි ප්‍රකර්ෂණ බලය F යැයි ගනිමු.

↗ $F - R - 1200\,g\,\sin\alpha = 1200\left(\frac{1}{6}\right) \Rightarrow F = 1000\ N$ (5)

එනයින්, ජවය $P = FV = 15\,(1000)\ W$ (5)

$P = 15\ kW.$ (5)

25

Scanned by CamScanner

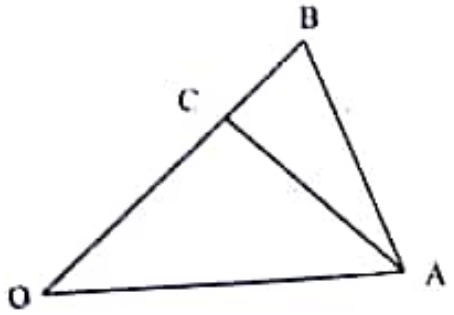

5 සමාන්තරාශ්‍රයක, $3\mathbf{i}$ හා $2\mathbf{i}+3\mathbf{j}$ යනු O අචල ලක්ෂ්‍යයට අනුබද්ධයෙන් පිළිවෙලින් A හා B ලක්ෂ්‍ය දෙකක පිහිටීම් වෛදිකය යැයි ගනිමු. C යනු $O\hat{C}A = \frac{\pi}{2}$ වන පරිදි OB සරල රේඛාව මත පිහිටි ලක්ෂ්‍යය යැයි ගනිමු. $\overrightarrow{OC}$ වෛදිකය $\mathbf{i}$ හා $\mathbf{j}$ ඇසුරෙන් සොයන්න.

$\overrightarrow{OA} = 3\mathbf{i}, \qquad \overrightarrow{OB} = 2\mathbf{i} + 3\mathbf{j}$

එවිට, $\overrightarrow{OC} = \lambda(\overrightarrow{OB}) = \lambda(2\mathbf{i} + 3\mathbf{j})$ වේ. මෙහි λ අදිශයකි. (5)

$\overrightarrow{OC}$, $\overrightarrow{CA}$ ට ලම්බ බැවින්,

$\lambda(2\mathbf{i} + 3\mathbf{j}).\{-\lambda(2\mathbf{i} + 3\mathbf{j}) + 3\mathbf{i}\} = 0$ (5) (5)

$6 - 13\lambda = 0 \implies \lambda = \frac{6}{13}$ (5)

$\therefore \overrightarrow{OC} = \frac{12}{13}\mathbf{i} + \frac{18}{13}\mathbf{j}.$ (5)

Scanned by CamScanner

6.

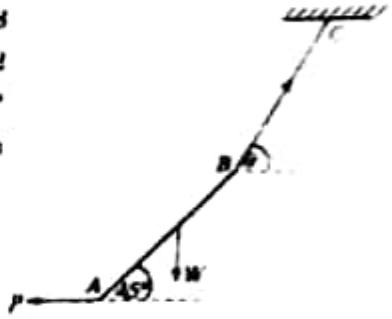

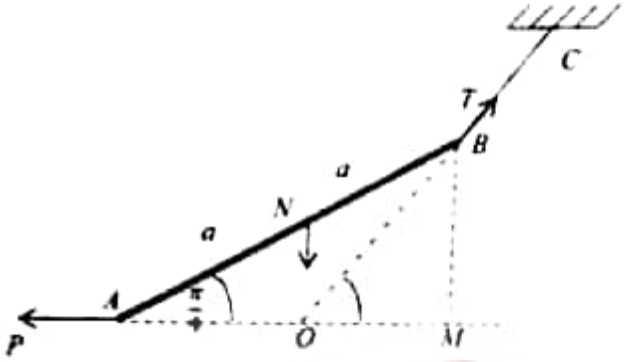

දිග $2a$ හා බර W වූ AB ඒකාකාර දුණ්ඩක්, BC සැහැල්ලු අවිතන්‍ය තන්තුවක් මගින් C අක්ෂයට දී A අක්ෂයට දී අංකනය කල P බලයක් යොදා තබමින් රූපයේ පරිදි සමතුලිතතාවයේ ඇති කර ඇත. දුණ්ඩ, තිරස සමඟ $45°$ කෝණයක් සෑදන සේ දී ඇතැමි. BC තන්තුව තිරස සමඟ සෑදන කෝණය θ නම් $\tan\theta = 2$ බවත් දී ඇති බැවින් P බලය W ඇසුරෙන් සොයන්න.

BMO ඉදි ත්‍රිකෝණයෙහි.

$BM = \frac{2a}{\sqrt{2}}$; $OM = \frac{a}{\sqrt{2}}$ (5)

$$\tan\theta = \frac{BM}{OM} = \frac{2a/\sqrt{2}}{a/\sqrt{2}}$$

$\tan\theta = 2$ (5)

$P = W/2$

$\uparrow T\sin\theta - W = 0$ (5)

$$= \frac{W}{\sin\theta} = \frac{W\sqrt{5}}{2} \quad (\because \sin\theta = \frac{2}{\sqrt{5}})$$ (5)

(5)

25

Scanned by CamScanner

7. A හා B යනු S නියැදි අවකාශයට සිදුවීම් දෙකක් යැයි සලකමු. පසුව ලබාගත්තොත්, $P(A) = \frac{1}{3}$, $P(B) = \frac{1}{4}$ $P(A \cap B) = \frac{1}{6}$ වේ. $P(A|B')$, $P(A' \cap B')$ හා $P(B'|A')$ සොයන්න, මෙහි A' හා B' පිළිවෙලින් A B සිදුවීම් අනුපූරක සිදුවීම් වේ.

සිදුවීම් වල සම්භාවිතා:

$$P(A) = \frac{1}{3},\ P(B) = \frac{1}{4},\ P(A \cap B) = \frac{1}{6}$$

$$P(A \cap B') + P(A \cap B) = P(A)$$

$$P(A \cap B') = P(A) - P(A \cap B) = \frac{1}{3} - \frac{1}{6} = \frac{1}{6} \quad (5)$$

මේ අනුව

$$P(A|B') = \frac{P(A \cap B')}{P(B')} = \frac{P(A \cap B')}{1 - P(B)} = \frac{1/6}{3/4} = \frac{2}{9} \quad (5)$$

$$P(A' \cap B') = P((A \cup B)') = 1 - P(A \cup B) = 1 - P(A) - P(B) + P(A \cap B) \quad (5)$$

$$= 1 - \frac{1}{3} - \frac{1}{4} + \frac{1}{6} = \frac{7}{12} \quad (5)$$

$$P(B'|A') = \frac{P(A' \cap B')}{P(A')} = \frac{7/12}{1 - 1/3} = \frac{7/12}{2/3} = \frac{7}{8} \quad (5)$$

25

Scanned by CamScanner

8. [illegible] 4 [illegible] 3 [illegible]
(i) [illegible]
(ii) [illegible]
[illegible]

(i) සංඛ්‍යා රටා: $\frac{4}{7} \times \frac{3}{6} \times \frac{2}{5} \times \frac{1}{4} = \frac{1}{35}$

5

සංඛ්‍යා කළ: එය නොවැක.

$\therefore$ සම්භාව්‍යතා $= \frac{1}{35}$. 5

(ii)

$RBRB: \frac{4}{7} \times \frac{3}{6} \times \frac{3}{5} \times \frac{2}{4} = \frac{3}{35}$ 4

$BRBR: \frac{3}{7} \times \frac{4}{6} \times \frac{2}{5} \times \frac{3}{4} = \frac{3}{35}$ 4

$\therefore$ සම්භාව්‍යතා $= \frac{3}{35} + \frac{3}{35} = \frac{6}{35}$ 4

25

Maths අපි .com

Scanned by CamScanner

9. එක එකක් 5 ට අඩු ධන නිඛිල පහකට එක මාතයක් පමණක් ඇත. එවිටත් මධ්‍යන්‍යය, මාතය 6:10:5 අනුපාතයටත් සමවේයි, එසේ නිඛිල පහ සොයන්න.

මාතය $2a$ යැයි ගනිමු.

එවිට, දී ඇති ධන නිඛිල: $b, c, a, 2a, 2a$ (5)

මධ්‍යන්‍යය: මාතය $= 6:10$

$$\therefore \frac{10(b+c+5a)}{5} = 6 \times 2a$$ (5) (5)

$\Rightarrow b + c = a$

$\therefore$ දී ඇති නිඛිල වන්නේ $1, 2, 3, 6, 6.$ (10)

Maths අපි .com

Scanned by CamScanner

10. [illegible] 20කින් සමන්විත දිනයක Distribution සමග රැකී. මෙම දත්ත සාදනය සඳහා මධ්‍යන්‍යය μ හා සම්මත අපගමනය σ පිළිවෙලින් 28 °C හා 4 °C දක්වා [illegible] සමග පිළිගිණි. [illegible] 35 °C හා 21 °C දක්වා වැරදිලා ඇතුළත් කර ඇති බව [illegible] 25 °C හා 31 °C දක්වා නිවැරදි කරන රැකී μ හා σ හි නිවැරදි අගයන් [illegible].

$\mu = 28,\ \sigma_1 = 4$

නිවැරදි කළ දත්ත: $35 \longrightarrow 25 \quad (-10)$

$21 \longrightarrow 31 \quad (+10)$

∴ මධ්‍යන්‍යය නොවෙනස්ව පවතී.

∴ $\mu = 28$ ම වේ. (5)

පැරණි $\sum x_i^2 = 20 \times \sigma_1^2 + 20\mu^2 = 20(4^2 + 28^2)$ (5)

නව $\sum x_i^2 =$ පැරණි $\sum x_i^2 - 35^2 - 21^2 + 25^2 + 31^2$ (5)

$= 20(4^2 + 28^2) - 8 \times 10$ (5)

නව $\sigma^2 = \dfrac{20(28^2 + 4^2) - 8 \times 10 - 20 \times 28^2}{20}$

$= \dfrac{20\times16-20\times4}{20}$

$= 12$

∴ සම්මත අපගමනය $\sigma = \sqrt{12}$. (5)

Maths අපි .com

Scanned by CamScanner

11.

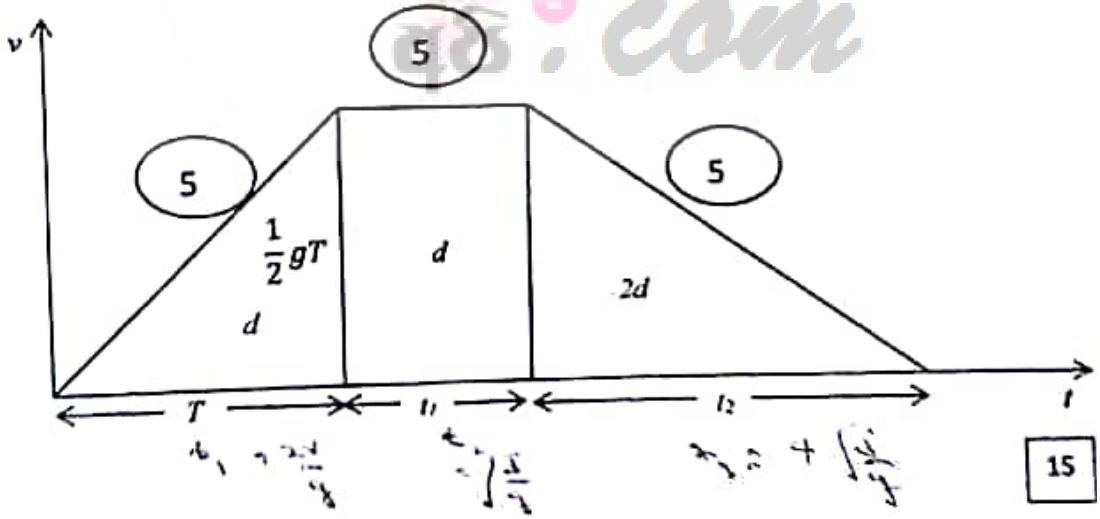

(a) මිටර 4d ඇතුරු පහළට චලනය වන තෝරාගනියක් $t = 0$ කාලයේ දී A ලක්ෂයයෙහි නිශ්චලතාවේ සිට සිරස් ව පහළට චලනය වීමට පටන් ගනී. එය, පළමුව $\frac{g}{2}$ m s^{-2} නියත ත්වරණයෙන් මිටර d දුරක් චලනය වී එළඹට එම චලිතය අවසානයේ ලබාගත් ප්‍රවේගයෙන් තව මිටර d දුරක් චලනය වේ. තෝරාගනය ඉන්පසු A සිට මිටර 4d දුරක් පහළින් සිටින B ලක්ෂයයේ දී නිශ්චලතාවට පැමිණෙන පරිදි නියත මන්දනයකින් ඉතිරි දුර ද චලනය වේ.

තෝරාගනයෙහි චලිතය සඳහා ප්‍රවේග-කාල වක්‍රයේ දළ සටහනක් අඳින්න.

ඒ සමගම, A සිට B දක්වා පහළට චලිතය සඳහා තෝරාගනය ගතු ලබන මුළු කාලය සොයන්න.

(b) පොළොවට සාපේක්ෂව u km h^{-1} ඒකාකාර වේගයකින් උතුරු දිශාවට නැවක් යනු කරයි. එක්තරා මොහොතක දී නැවේ සිට, දකුණෙන් නැගෙනහිරට β කෝණයකින්, සෘජු තොගයේ සිට p km දුරකින් B_1 බෝට්ටුවක් නිරීක්ෂණය කරනු ලැබේ. මෙම මොහොතේ දී ම, B_2 බෝට්ටුවක් නැවේ සිට බටහිරින් q km දුරකින් නිරීක්ෂණය කරනු ලැබේ. බෝට්ටු දෙකම පොළොවට සාපේක්ෂව $v (> u)$ km h^{-1} ඒකාකාර වේගයෙන් සරල රේඛීය පථවල, නැව අල්ලා ගැනීමේ අරමුණෙන් යනු කරයි. පොළොවට සාපේක්ෂව බෝට්ටුවල පථ නිරීක්ෂණ සිදුවීම සඳහා ප්‍රවේග ත්‍රිකෝණවල දළ සටහන් එකම රූපයක අඳින්න.

පොළොවට සාපේක්ෂව B_1 බෝට්ටුවේ පථය උතුරෙන් බටහිරට $\beta - \sin^{-1}\left(\frac{u \sin \beta}{v}\right)$ කෝණයක් සාදන බව පෙන්වා, පොළොවට සාපේක්ෂව B_2 බෝට්ටුවේ පථය සොයන්න.

$\beta = \frac{\pi}{3}$ හා $v = \sqrt{3}u$ යැයි සලකමු. $3q^2 > 8p^2$ නම්, B_1 බෝට්ටුව B_2 බෝට්ටුවට පෙර නැව අල්ලා ගන්නා බව පෙන්වන්න.

$d = \frac{1}{2}\left(\frac{1}{2}gT\right)$ ----------(1) 5

$d = \left(\frac{1}{2}gT\right)t_1$ ----------(2) 5

Scanned by CamScanner

(1) සහ (2) $\Rightarrow t_1 = \frac{T}{2}$ 5

$$2d = \frac{1}{2}\left(\frac{1}{2}gT\right)\cdot t_2$$ 5

(1) සහ (3)

$\Rightarrow t_2 = 2T$ 5

(1) $\Rightarrow T = \sqrt{\frac{4d}{g}}$ 5

සම්පූර්ණ කාලය $= T + t_1 + t_2$

$= T + \frac{T}{2} + 2T = \frac{7T}{2} = 7\sqrt{\frac{d}{g}}$ 5

35

(b)

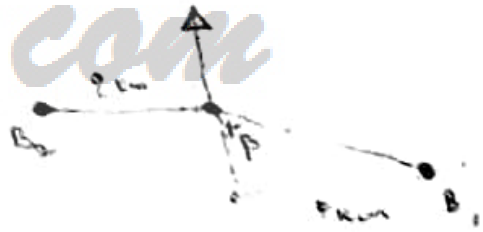

$\underline{V}(S,E) = u\uparrow$.

$\underline{V}(B_i,E) = v$ for $i = 1, 2$,

$\underline{V}(B_1,S) = \nwarrow\beta$, සහ 10

$\underline{V}(B_2,S) = \longrightarrow$

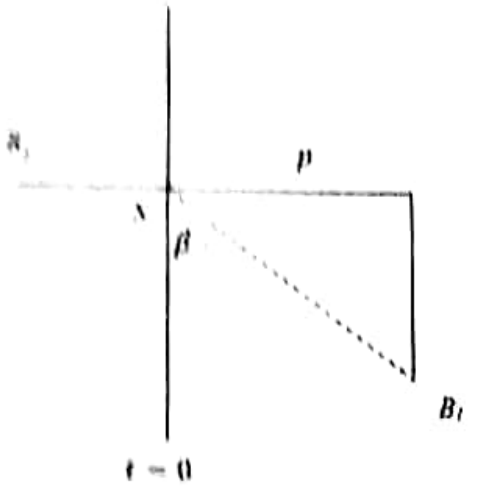

$\underline{V}(B_i,E) = \underline{V}(B_i,S) + \underline{V}(S,E)$ 10

$= \underline{V}(S,E) + \underline{V}(B_i,S)$ 5 5

$= \overrightarrow{PQ} + \overrightarrow{QR_i}$

$= \overrightarrow{PR_i}$ for $i = 1, 2$.

Scanned by CamScanner

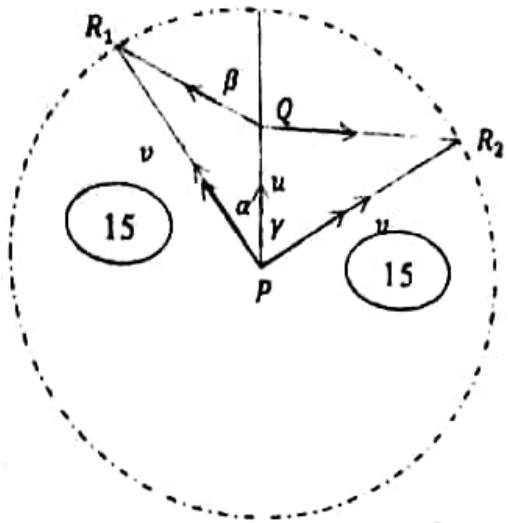

සම්පූර්ණ සටහන 10ක් ලකුණු

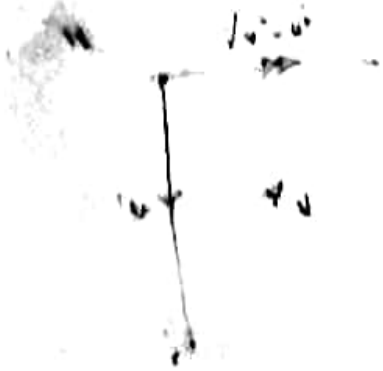

$P\hat{Q}R_1$ ත්‍රිකෝණයට සයින් සූත්‍රය භාවිතයෙන් $\dfrac{v}{\sin\beta} = \dfrac{u}{\sin(\beta-\alpha)}$ 5

$$\sin(\beta-\alpha) = \frac{u\sin\beta}{v}$$

$$(\beta-\alpha) = \sin^{-1}\left(\frac{u\sin\beta}{v}\right)$$

$$\alpha = \beta - \sin^{-1}\left(\frac{u\sin\beta}{v}\right) \text{----------} \text{(i)}$$ 5

R_1 හි පෙනෙන උතුරෙන් සිට නිරව සෑදෙන α කෝණය (i) මගින් දෙනු ලැබේ.

අනුරූපව R_2 හි පෙනුමට සාපේක්ෂව පෙනෙන උතුරෙන් නැගෙනහිරට γ කෝණයක් සෑදෙයි. මෙහි

$\gamma = \cos^{-1}\left(\dfrac{u}{v}\right)$. 5

65

Scanned by CamScanner

(ii) දෙන ලද: $\beta = \frac{\pi}{3}$ හා $v = \sqrt{3}u$.

එවිට

$$\alpha = \frac{\pi}{3} - \sin^{-1}\left(\frac{u\left(\frac{\sqrt{3}}{2}\right)}{\frac{u}{\sqrt{3}}}\right) = \frac{\pi}{3} - \sin^{-1}\left(\frac{1}{2}\right)$$

$$= \frac{\pi}{6} \quad 5$$

$\therefore PQ = QR_1$

$\Rightarrow V(B,S) = u.$ 5

B_1 සාපේක්ෂ පථය බිස්සේ

B_1 ට දුර $= \frac{2p}{\sqrt{3}}$ 5

B_1 ට කාලය $t_1 = \frac{\frac{2p}{\sqrt{3}}}{u} = \frac{2p}{\sqrt{3}u}.$ 5

B_2 ට කාලය $t_2 = \frac{q}{\sqrt{v^2 - u^2}} = \frac{q}{u\sqrt{3-1}} = \frac{q}{\sqrt{2}u}.$ 5

$t_1 < t_2$ නම් B_1, B_2 ට පෙර S අල්ලා ගනී. 5

එනම් $\frac{2p}{\sqrt{3}u} < \frac{q}{\sqrt{2}u}$

$\Rightarrow 2\sqrt{2}p < \sqrt{3}q$

$\Rightarrow 8p^2 < 3q^2.$ 5

35

Scanned by CamScanner

12.

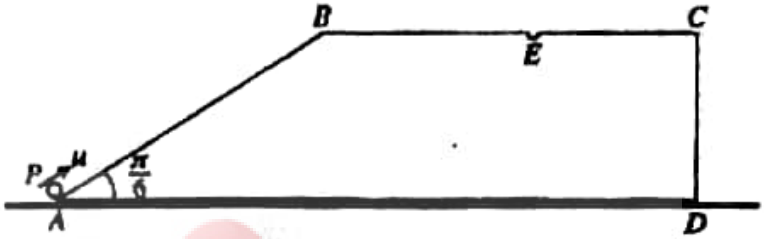

(a) $AB = a$ හා $B\hat{A}D = \frac{\pi}{6}$ වන පරිදි වූ රූපයේ දැක්වෙන $ABCD$ තුළිසියම්, ස්කන්ධය $2m$ වූ සුමට [illegible] කුට්ටියක් ගුරුත්ව කේන්ද්‍රය තුළින් වූ සිරස් තරන්කවකි. AD හා BC රේඛා තිරස්කර වන [illegible] රේඛාව එය අඩංගු මුහුණතෙහි උපරිම බෑවුම් රේඛාවකි. AD අයත් මුහුණත සුමට සිරස් [illegible] තැබීමේ කුට්ටිය තබනු ලබයි. රූපයේ දැක්වෙන පරිදි ස්කන්ධය m වූ P අංශුවක් A ලක්ෂයෙහි තබා, [illegible] $\vec{AB}$ දිගේ u ප්‍රවේගයක් දෙනු ලබයි; මෙහි $u^2 = \frac{7ga}{3}$ වේ. කුට්ටියට සාපේක්ෂව P හි චලිතය $\frac{2g}{3}$ [illegible] පෙන්වා, P අංශුව B කරා ළඟා වන විට, කුට්ටියට සාපේක්ෂව P අංශුවේහි ප්‍රවේගය සොයන්න.

තව ද $BE = \frac{\sqrt{3}a}{2}$ වන පරිදි කුට්ටියෙහි උඩත් මුහුණතෙහි BC මත වූ E ලක්ෂයේ තුඩ සිදුරක් [illegible] කුට්ටියට සාපේක්ෂව චලිතය නැවතීමෙන්, P අංශුව E හි ඇති සිදුරට වැටෙන බව පෙන්වන්න.

(b)

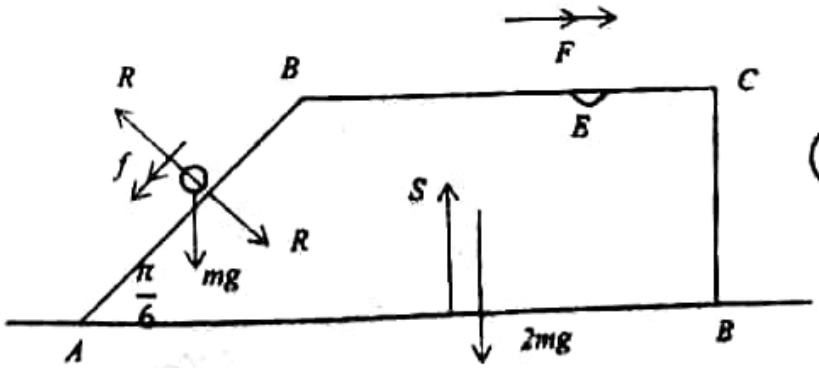

දිග a වූ සැහැල්ලු අවිතන්‍ය තන්තුවක එක් කෙළවරක් O අචල ලක්ෂයකට ද අනෙක් කෙළවර [illegible] m වූ P අංශුවකට ද ආබා ඇත. අංශුව O ට සිරස් ව පහළින් තිබිලාව පවතී [illegible] විනාඩියක්වක $u = \sqrt{kag}$ වූ සිරස් ප්‍රවේගයක් දෙනු ලැබේ; මෙහි $2 < k < 5$ වේ. තන්තුව θ කෝණයක් හැරී තවමත් තොමුරුළුව තිබෙන විට අංශුවේ v වේගය $v^2 = (k-2)ag + 2ag\cos\theta$ මගින් දෙනු ලබන බව පෙන්වන්න.

මෙම තිබීමේ දී තන්තුවේ ආතතිය සොයන්න.

$\theta = \alpha$ වන විට තන්තුව මුරුළු වන බව අපෝහනය කරන්න; මෙහි $\cos\alpha = \frac{2-k}{3}$ වේ.

10

$a(P,W) = f$ ↙ $\qquad a(W,E) = F$ →→

5

$E = mg$

සමීකරණය → $0 = m\left(-f\cos\frac{\pi}{6} + F\right) + 2mF$

15

5

Scanned by CamScanner

$$0 = -\frac{\sqrt{3}}{2}f + 3F \Rightarrow \frac{\sqrt{3}f}{6} = F$$ (5)

P සඳහා $\swarrow$ $$mg\cos\frac{\pi}{3} = m\left(f - F\cos\frac{\pi}{6}\right)$$ (10)

$$\frac{g}{2} = f - \frac{\sqrt{3}f}{2} \Rightarrow \frac{g}{2} = f - \frac{\sqrt{3}}{2}\cdot\frac{\sqrt{3}}{6}f$$ (5)

$$\Rightarrow f = \frac{2g}{3}.$$ (5)

කුට්ටියට සාපේක්ෂව B ලක්ෂයේදී අංශුවේ ප්‍රවේගය වලිතය v යැයි ගනිමු.

$v^2 = u^2 + 2as$ භාවිතයෙන්

$$v^2 = u^2 - 2\left(\frac{2g}{3}\right)a$$ (5)

$$= \frac{7ga}{3} - \frac{4ga}{3}$$

$$v = \sqrt{ga}$$ (5)

65

AB මුහුණතින් ඉවත්වීමෙන් පසු, කුට්ටියට සාපේක්ෂව අංශුවේ වලිතය සඳහා

$$\underline{a}(P,W) = \underline{a}(P,E) + \underline{a}(E,W)$$

$$= \downarrow g + \underline{0}$$ ($\because$ කුට්ටිය නියත ප්‍රවේගයෙන් චලිත වන බැවින්)

$$= \downarrow g$$ (10)

කුට්ටියේ උඩින් මුහුණතට නැවත ළඟා වීමට P අංශුව ගත වූ උපරිම කාලය t යැයි ගනිමු.

$s = ut + \frac{1}{2}at^2$ යෙදීමෙන්

මතිව $\uparrow$ $$0 = v\sin\frac{\pi}{6}t - \frac{1}{2}gt^2$$ (5)

$$= \frac{v}{2}t - \frac{1}{2}gt^2$$

$$\Rightarrow t = \frac{v}{g} = \sqrt{\frac{a}{g}}.$$ (5)

Scanned by CamScanner

R යනු කුට්ටියේ උඩක් මුහුණත මත තිරස් සාපේක්ෂ විස්ථාපනය යැයි ගනිමු.

$R = v \quad \cos\frac{\pi}{6} \cdot t$ (5)

$R = v \cdot \frac{\sqrt{3}}{2} \cdot \sqrt{\frac{a}{g}} = \sqrt{ga} \cdot \frac{\sqrt{3}}{2} \cdot \sqrt{\frac{a}{g}}$

$\therefore R = \frac{\sqrt{3}a}{2}.$ (5)

එබැවින් P අංශුව E හි සිදුරට වැටේ. **30**

(b)

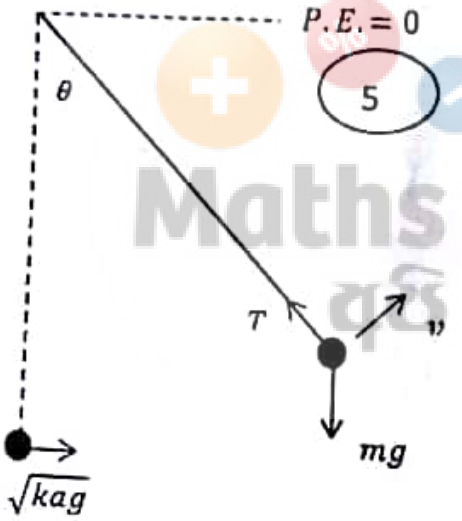

ශක්ති සංස්ථිති නියමයෙන්:

$-mga + \frac{1}{2}m(kag) = -mga\cos\theta + \frac{1}{2}mv^2$ (15)

$\Rightarrow v^2 = -2ga + kag + 2ag\cos\theta$

$v^2 = (k-2)ag + 2ag\cos\theta$ (5) **25**

$\nwarrow \quad \underline{F} = m\underline{a}$

$T - mg\cos\theta = \frac{mv^2}{a}$ (10)

Scanned by CamScanner

$$\Rightarrow T - mg\cos\theta + \frac{m}{a}[(k-2)ag + 2ag\cos\theta]$$

ආකෘතිය: $T = (k-2)mg + 3mg\cos\theta$. 5

θ වැඩිවන විට v හා T දෙකම අඩුවේ.

$T = mg(3\cos\theta - 2 + k)$

5 $T = 0$ විට $3\cos\theta - 2 + k = 0$

i.e. $\cos\theta = \frac{2-k}{3}$. 5

එනම් $\cos\theta = \frac{2-k}{3}$,

$$v^2 = (k-2)ag + 2ag\frac{(2-k)}{3}$$

$$= \frac{ag}{3}(k-2) > 0 \text{ as } k > 2.$$ 5

එමනිසා කන්තුව මුරුල් වන්නේ, $\cos\alpha = \frac{2-k}{3}$ $(2 < k < 5)$ දී $\theta = \alpha$ විටය.

$\cos\alpha = \frac{2-k}{3}$ $(2 < k < 5)$.

30

Maths අපි .com

Scanned by CamScanner

13.

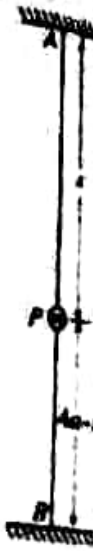

ස්කන්ධය m වූ P අංශුවක් එක එකක ස්වභාවික දිග a හා මිතාංකය mg වූ සමාන සැහැල්ලු ප්‍රත්‍යාස්ථ තන්තු දෙකක කෙළවර දෙකකට ආදා ඇත. එක තන්තුවක නිදහස් කෙළවර A අචල ලක්ෂ්‍යයකට හා අනිත් තන්තුවේ නිදහස් කෙළවර A ට සිරස් ව තබලින් $4a$ දුරකින් පිහිටි B අචල ලක්ෂ්‍යයකට ආදා ඇත. (රූපය බලන්න.) තන්තු දෙකම නොකුඩැල්ලේ, A ට $\frac{5a}{2}$ දුරක් තබලින් අංශුව සමතුලිතව තිබෙන බව පෙන්වන්න.

P අංශුව දැන්, AB හි මධ්‍ය ලක්ෂ්‍යයට බසවා එම පිහිටීමේ දී නිසලතාවේ සිට සිරුවෙන් මුදාහරිනු ලැබේ. තන්තු දෙකම නොකුඩැල්ලේ හා AP තන්තුවේ දිග x වන විට, $\ddot{x} + \frac{2g}{a}\left(x - \frac{5a}{2}\right) = 0$ බව පෙන්වන්න.

මෙම සමීකරණය $\ddot{X} + \omega^2 X = 0$ ආකාරයෙන් තැබිය හැකිය; මෙහි $X = x - \frac{5a}{2}$ හා $\omega^2 = \frac{2g}{a}$ වේ.

$\dot{X}^2 = \omega^2(c^2 - X^2)$ සූත්‍රය භාවිතයෙන් මෙම චලිතයේ විස්තාරය c සොයන්න.

P අංශුව එහි පහත ම පිහිටීමට ළඟා වන මොහොතේ දී PB තන්තුව කපනු ලැබේ. නව චලිතයේ දී $x = a$ වන විට අංශුව එහි උච්චතම පිහිටීමට ළඟා වන බව පෙන්වන්න.

P අංශුව $x = 2a$ හි දී එහි ආරම්භක පිහිටීමේ සිට පහළට a දුරක් ද වැඩිපහළ $\frac{a}{2}$ දුරක් ද පැමිණ විමට ගත වන මුළු කාලය $\frac{\pi}{3}\sqrt{\frac{a}{2g}}\left(3+\sqrt{2}\right)$ බව තවදුරටත් පෙන්වන්න.

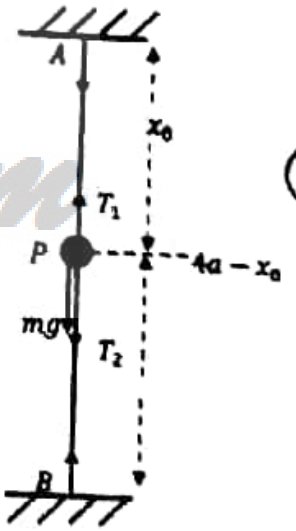

සමතුලිත පිහිටීමේ දී, $x = x_0$ යයි ගනිමු.

එවිට $\uparrow T_1 = T_2 + mg$ (5)

$$\frac{mg}{a}(x_0 - a) = \frac{mg}{a}(4a - x_0 - a) + mg \quad (5)$$

$$x_0 - a = 3a - x_0 + a$$

$$\Rightarrow x_0 = \frac{5a}{2}. \quad (5)$$

(5)

20

P සඳහා $\downarrow$ $\underline{F} = m\underline{a}$ යෙදීමෙන්

$$T_2' + mg - T_1' = m\ddot{x} \quad (5)$$

$$\frac{mg}{a}(4a - x - a) + mg - \frac{mg}{a}(x - a) = m\ddot{x} \quad (10)$$

$$\Rightarrow \ddot{x} = -\frac{2g}{a}\left(x - \frac{5a}{2}\right)$$

Scanned by CamScanner

$\Rightarrow \ddot{x} + \frac{2g}{a}\left(x - \frac{5a}{2}\right) = 0.$ (5)

එවිට $X = x - \frac{5a}{2}$ හා $\omega^2 = \frac{2g}{a}$

$\ddot{X} + \omega^2 X = 0.$ (5)

සරල අනුවර්තිය චලිතයේ කේන්ද්‍රය වන්නේ $x = \frac{5a}{2}$. (5)

$\dot{X}^2 = \omega^2(c^2 - X^2)$, මෙහි c යනු විස්තාරයයි.

$X = -\frac{a}{2}$ විට $\dot{X} = 0$ වේ. (5)

$0 = \omega^2\left(c^2 - \frac{a^2}{4}\right) \quad c = \frac{a}{2}$ (10)

$\therefore$ පහළම පිහිටීම $X = \frac{a}{2} \Rightarrow x = 3a.$ (5)

50

PB තන්තුව කැපීමෙන් පසු

$\downarrow \quad \underline{F} = m\underline{a}$

$mg - T = m\ddot{x}$

$mg - \frac{mg}{a}(x - a) = m\ddot{x}$ (5)

$\ddot{x} + \frac{g}{a}(x - 2a) = 0 \Rightarrow \quad \ddot{Y} + \Omega^2 Y = 0$, මෙහි $Y = x - 2a$ හා $\Omega^2 = \frac{g}{a}$. (5)

(5) (5)

එවිට සරල අනුවර්තිය චලිතයේ කේන්ද්‍රය $x = 2a$.

$\dot{Y}^2 = \Omega^2(b^2 - Y^2)$, මෙහි b යනු විස්තාරයයි. (5)

Scanned by CamScanner

PB තන්තුව කැපීමෙන් මොහොතකට පසු , $\dot{Y} = 0$ හා $x = 3a$ (5)

$\Rightarrow \dot{Y} = 0 \; at \; Y = a$. (5)

නව සරල අනුවර්තීය චලිතයේ විස්ථාරය a වේ.

තැවත $\therefore \dot{Y} = 0$ වන්නේ $Y = -a \Rightarrow x = a$ වන විටදීය. (5)

එනම් $x = a$ වන විටදීය.

එනම් අංශුව $x = a$ හිදී උච්චතම පිහිටීමට පැමිණෙයි. (5)

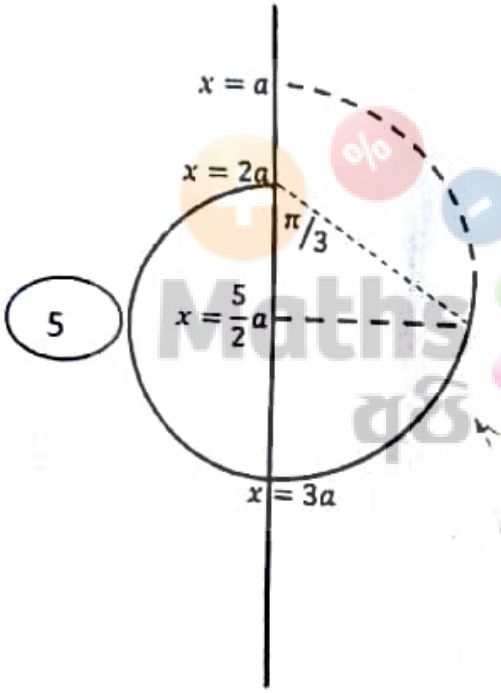

(5) (10)

$x = 2a$ සිට $x = 3a$ දක්වා කාලය $\frac{\pi}{\omega} = \pi\sqrt{\frac{a}{2g}}$ (5)

$x = 3a$ සිට $x = \frac{5a}{2}$ දක්වා කාලය $= \frac{\pi}{3\Omega} = \frac{\pi}{3}\sqrt{\frac{a}{g}}$. (10)

සම්පූර්ණ කාලය $= \pi\sqrt{\frac{a}{2g}} + \frac{\pi}{3}\sqrt{\frac{a}{g}}$ (5)

$= \frac{\pi}{3}\sqrt{\frac{a}{2g}}(3 + \sqrt{2})$. (5)

Scanned by CamScanner

14. (a) OAB ත්‍රිකෝණයක් යැයි ද D යනු AB හි මධ්‍ය ලක්ෂය යැයි ද E යනු OD හි මධ්‍ය ලක්ෂය යැයි ද සලකමු. F ලක්ෂය OA මත $OF : FA = 1 : 2$ වන පරිදි ය. O අනුබද්ධයෙන් A හා B හි පිහිටුම් දෛශික පිළිවෙලින් $\mathbf{a}$ හා $\mathbf{b}$ වේ. $\overrightarrow{BE}$ හා $\overrightarrow{BF}$ දෛශික $\mathbf{a}$ හා $\mathbf{b}$ ඇසුරෙන් ප්‍රකාශ කරන්න.

B, E හා F ඒකරේඛීය බව අපෝහනය කර, $BE : EF$ අනුපාතය සොයන්න.

$\overrightarrow{BF}$ හා $\overrightarrow{DF}$ අදිශ ගුණිතය $|\mathbf{a}|$ හා $|\mathbf{b}|$ ඇසුරෙන් සොයා, $|\mathbf{a}| = 3|\mathbf{b}|$ නම්, $\overrightarrow{BF}$ යන්න $\overrightarrow{DF}$ ට ලම්බ වන බව පෙන්වන්න.

(b) Oxy තලයේ පිහිටි බල පද්ධතියක් පිළිවෙලින් $(-a, 2a)$, $(0, a)$ හා $(-a, 0)$ ලක්ෂවලදී ක්‍රියාකරන $3P\mathbf{i} + 2P\mathbf{j}$, $2P\mathbf{i} - P\mathbf{j}$ හා $-P\mathbf{i} + 2P\mathbf{j}$ යන බල තුනෙන් සමන්විත වේ; මෙහි P හා a යනු පිළිවෙලින් නිවටන හා මීටරවලින් මනින ලද ධන රාශි වේ. O මූලය වටා, පද්ධතියේ දක්ෂිණාවර්ත ඝූර්ණය, $12Pa$ Nm බව පෙන්වන්න.

තව ද පද්ධතිය, විස්ථාපනය $5P$ N වූ තනි සමතුලිත බලයකට තුලා වන බව පෙන්වා, එහි දිශාව හා ක්‍රියා රේඛාවේ සමීකරණය සොයන්න.

දැන්, අතිරේක බලයක් පද්ධතියට ඇතුළත් කරනු ලබන්නේ නව පද්ධතිය දක්ෂිණාවර්ත ඝූර්ණය $24Pa$ Nm වූ ඝූර්ණයකට තුලා වන පරිදි ය. අතිරේක බලයෙහි විශාලත්වය, දිශාව හා ක්‍රියා රේඛාවේ සමීකරණය සොයන්න.

(a)

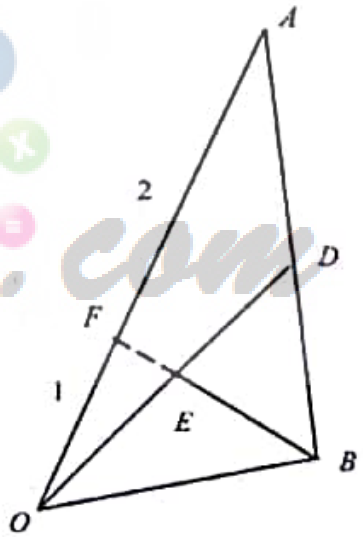

$\overrightarrow{OA} = \underline{a}$, $\overrightarrow{OB} = \underline{b}$

$\overrightarrow{OF} = \frac{1}{3}\underline{a}$

$\overrightarrow{OD} = \frac{1}{2}(\underline{a} + \underline{b})$ (5)

$\overrightarrow{OE} = \frac{1}{4}(\underline{a} + \underline{b})$

$\overrightarrow{BE} = \overrightarrow{OE} - \overrightarrow{OB} = \frac{1}{4}(\underline{a} + \underline{b}) - \underline{b} = \frac{1}{4}(\underline{a} - 3\underline{b})$

(5) (5)

$\overrightarrow{BF} = \overrightarrow{OF} - \overrightarrow{OB} = \frac{1}{3}\underline{a} - \underline{b} = \frac{1}{3}(\underline{a} - 3\underline{b})$ (5)

$\Rightarrow 4\overrightarrow{BE} = 3\overrightarrow{BF}$ (5)

B, E, F ඒක රේඛීය වේ ගත $BE : EF = 3 : 1$

(5)

30

Scanned by CamScanner

$$\overrightarrow{DF} = \overrightarrow{OF} - \overrightarrow{OD} = \frac{1}{3}\underline{a} - \frac{1}{2}(\underline{a} + \underline{b}) = -\frac{1}{6}(\underline{a} + 3\underline{b})$$

$$\overrightarrow{BF}.\overrightarrow{DF} = \frac{1}{3}(\underline{a} - 3\underline{b}) \cdot \frac{1}{6}(-\underline{a} - 3\underline{b})$$

5

$$= -\frac{1}{18}\left(|\underline{a}|^2 - 9|\underline{b}|^2\right) = 0 \text{ , (} |a| = 3|b| \text{ බැවින්)}$$

∴ ඒවා නිශ්ශූන්‍ය බැවින් $\overrightarrow{BF} \perp \overrightarrow{DF}$

5

(b)

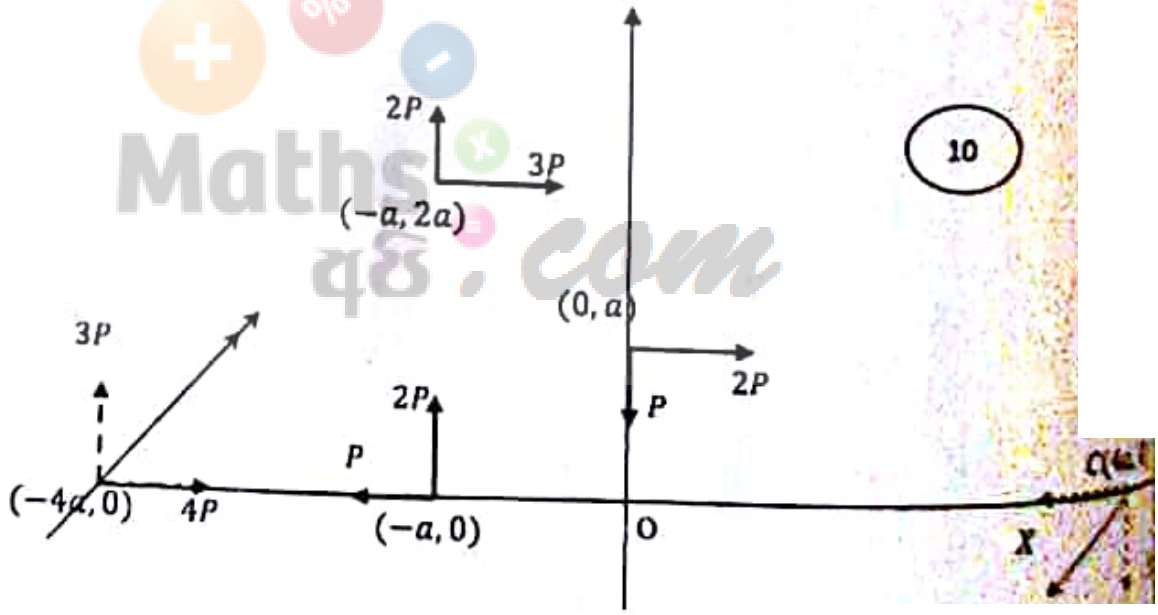

10

0 වටා වාමාවර්තව ඝූර්ණ ගැනීමෙන්

$G = 2P.a + 3P.2a + 2P.a + 2P.a = 12P.a.$ Nm;

10

විභේදනයෙන් → $X = 3P + 2P - P = 4P$ 5

↑ $Y = 2P + 2P - P = 3P$ 5

R සමපුද්ගලයේ විශාලත්වය 5P බැවින් දෙනු ලැබේ.

$R = \sqrt{X^2 + Y^2} = 5P\ N$ 5

Scanned by CamScanner

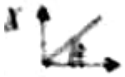

ඉලිප්සයේ ස්පර්ශකය x - අක්ෂය සමග θ කෝණයක් සාදයි, එහිදී $\tan\theta = \frac{Y}{X} = \frac{3}{4}$. (5)

සමීකරණයේ ස්පර්ශක වර්ගය $(-b, 0)$, $(b > 0)$ ලක්ෂය හරහා වූ x - අක්ෂය හමුවේ නම් එවිට

θ

$Y\,b = 3P\,b = 12P\,a \Rightarrow \quad b = 4a$ (5) (5)

සමීකරණයේ ස්පර්ශක වර්ගයේ සමීකරණය

$$y - 0 = \frac{3}{4}(x + 4a) \Rightarrow 4y - 3x = 12a$$

(10)

60

දැන් $C \equiv (c, 0)$, $c > 0$ ලක්ෂයක දී $(-4P, -3P)$ බලයක් යෙදීමෙන් පමණක් පද්ධතිය සමතුලිතතාව පවතී. (5)

C $\quad 3P(c + 4a) = 24Pa$ (10)

$\Rightarrow c = 4a$

(5) (5)

අමතර බලයේ විශාලත්වය $= 5P$ N, සහ එහි දිශාව x- අක්ෂයේ ඍණ දිශාව සමග (5)

$\tan^{-1}\left(\frac{-3P}{-4P}\right) = \tan^{-1}\left(\frac{3}{4}\right)$ කෝණයක් සාදයි.

අමතර බලයේ ස්පර්ශක වර්ගය $y - 0 = \frac{3}{4}(x - 4a)$ (10)

$\Rightarrow 4y - 3x + 12a = 0.$

40

Scanned by CamScanner

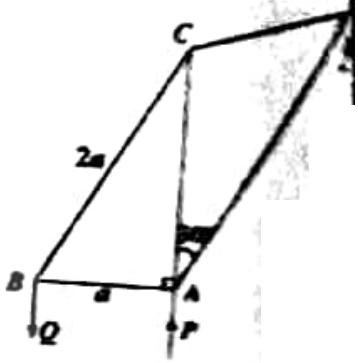

18 (a) බර W හා දිග $2a$ වූ ඒකාකාර AB දණ්ඩක A කෙළවර රළු බිත්තියේ තිබේ. බිත්ත හා B [illegible] තිරස්කයට රේඛීව තබා ඇත. දණ්ඩ තිරස්කයට ලම්බ බිත්ත තලයක තිබිය [illegible] කෝණයකින් සාදයි; මෙහි $\tan\theta = \frac{3}{4}$ වේ. $AC = x$ වලින් දණ්ඩ මත වූ C ලක්ෂයට බර W [illegible] කර ඇත. අයුරු සහිත දණ්ඩ සමතුලිතතාවයේ ඇත. දණ්ඩ හා බිත්ත අතර ඝර්ෂණ සංගුණකය $\frac{5}{6}$ [illegible] $x \le \frac{3a}{2}$ බව පෙන්වන්න.

(b)

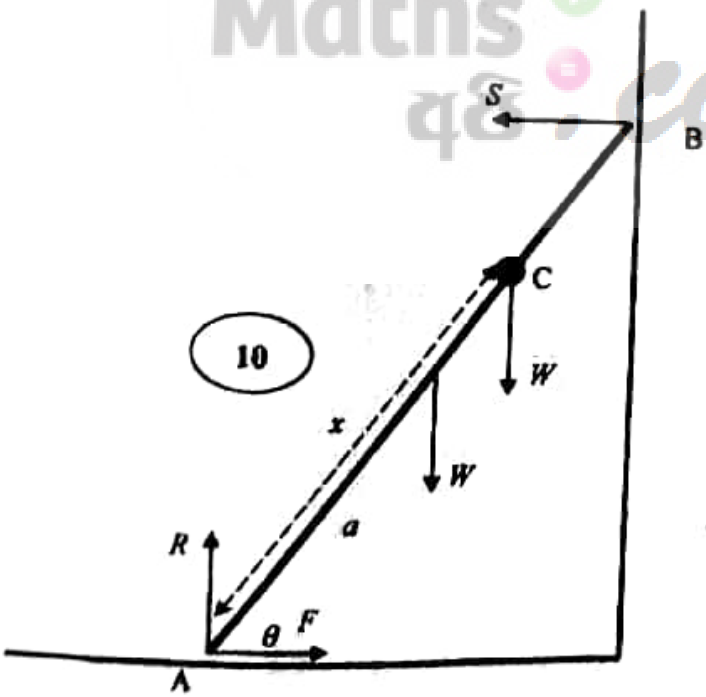

රූපයේ පරිදි පෙන්වා ඇති රාමු කැබිල්ල, AB, BC, AC, CD හා AD කැබැල්ලෙන් දැඩි පහක් රිවෙටයේ කෙළවරවලින් නිදහසේ සන්ධි කර සාදා ඇත. $AB = a$, $BC = 2a$, $AC = CD$ හා $C\hat{A}D = 30°$ වේ. W බරක් D හි එල්ලෙන අතර සීමාවලින් A හා B හි දී රළුවේ උස්ස ඇති ලිස්සන්නට ඉඩකඩක් P හා Q හිදී බිත්තිවල අංශයෙන් AB තිරස් ව හා AC තිරස් ව රාමු කැබිල්ල තිරස් තලයක සමතුලිතව තිබේ. Q හි අගය W ඇසුරෙන් සොයන්න.

මෙම අංශනය තාවකාලිකව ප්‍රතාවමල කරගතහැක ඇද, ඒ සමග, දැඩි පහේ ප්‍රතාවමල සොයා, මෙම ප්‍රතාවමල අතරයි ද සෙරලුම් ද යන්න ප්‍රකාශ කරන්න.

10

AB දණ්ඩට A

$S \cdot 2a\sin\theta = W(a\cos\theta + x\cos\theta)$

$\Rightarrow S \cdot 2a \cdot \frac{3}{5} = W \cdot (a + x) \cdot \frac{4}{5}$

$\Rightarrow S = \frac{2W(a+x)}{3a}$. 5

බිත්තියෙන්

$\rightarrow \quad F = S = \frac{2W(a+x)}{3a}$. 5

$\uparrow \quad R = 2W$. 5

$F \le \mu R$ හා $\mu = \frac{5}{6}$

5 $\Rightarrow \frac{2W(a+x)}{3a} \le \frac{5}{6} \cdot 2W$ 5

$\Rightarrow a + x \le \frac{5a}{2}$

$\Rightarrow x \le \frac{3a}{2}$. 5

$\tan\theta = \frac{3}{4} \Rightarrow \sin\theta = \frac{3}{5}$ හා $\cos\theta = \frac{4}{5}$. 5

Scanned by CamScanner

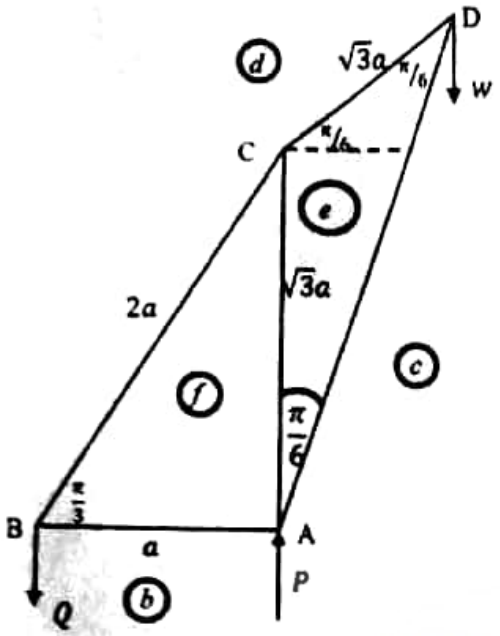

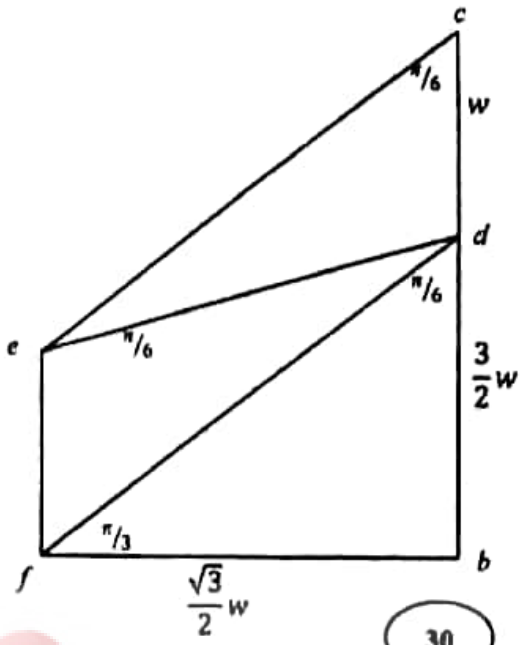

30

$AD = 2(\sqrt{3}\,a\cos 30^\circ) = 3a$

A $\quad Qa = W\,AD\cos 60^\circ$

$\Rightarrow Q = \frac{3}{2}W$ 10

$\uparrow P = Q + W \Rightarrow P = \frac{5}{2}W$

දණ්ඩ	ආතති	සම්පීඩන
AB		$\frac{\sqrt{3}}{2}W$
BC	$\sqrt{3}W$	
AC		W
CD	W	
AD		$\sqrt{3}W$

50

90

Scanned by CamScanner

16.

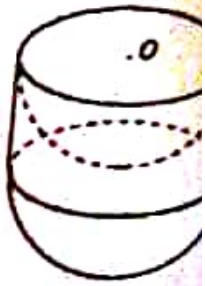

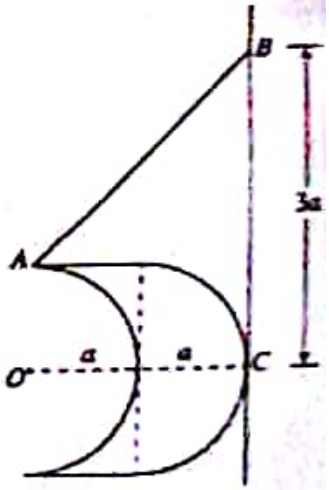

අරය a වූ ඒකාකාර ඝන අර්ධ ගෝලයක ස්කන්ධ කේන්ද්‍රය එහි කේන්ද්‍රයේ සිට $\frac{3}{8}a$ දුරකින් පිහිටන බව පෙන්වන්න.

අරය a, උස a හා ඝනත්වය ρ වූ ඒකාකාර ඝන සෘජු වෘත්තාකාර සිලින්ඩරයකින් අරය a වූ අර්ධ ගෝලාකාර කොටසක් කපා ඉවත් කරනු ලැබේ. දැන්, යාබද රූපයේ දැක්වෙන පරිදි සිලින්ඩරයේ ඉතිරි කොටසෙහි වෘත්තාකාර මුහුණතට අරය a හා ඝනත්වය $\lambda\rho$ වූ ඒකාකාර ඝන අර්ධ ගෝලයක වෘත්තාකාර මුහුණත සවි කරනු ලබන්නේ, එවිටයේ සමමිතික අක්ෂ දෙක සමපාත වන පරිදි ය. මෙලෙස සාදාගනු ලබන S වස්තුවෙහි ස්කන්ධ කේන්ද්‍රය, එහි සමමිතික අක්ෂයේ මත, තැබීයේ O කේන්ද්‍රයේ සිට $\frac{(11\lambda+3)a}{4(2\lambda+1)}$ දුරකින් පිහිටන බව පෙන්වන්න.

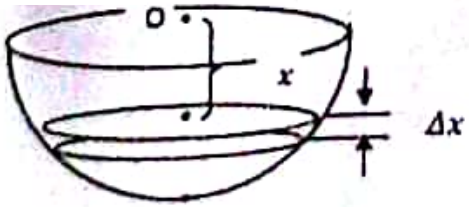

$\lambda = 2$ වැනි ද A තනු S වස්තුවෙහි වෘත්තාකාර තැබීය මත වූ ලක්ෂයක් වැනි ද සලකමු.

මෙම S වස්තුව රළු සිරස් බිත්තියකට එරෙහිව සමතුලිතව තබා ඇත්තේ, A ලක්ෂයට හා සිරස් බිත්තිය මත වූ B අවල ලක්ෂයකට ඇඳා ඇති තැන්තුල් වේයකය තන්තුවක ආධාරයෙනි. මෙම සමතුලිත පිහිටීමේ දී S හි සමමිතික අක්ෂය බිත්තියට ලම්බව පිහිටන අතර S හි අර්ධ ගෝලාකාර පෘෂ්ඨය B ලක්ෂයට $3a$ දුරක් සිරස් ව පහළින් වූ C ලක්ෂයේ දී බිත්තිය ස්පර්ශ කරයි. (යාබද රූපය බලන්න.) O, A, B හා C ලක්ෂ බිත්තියට ලම්බ සිරස් තලයක පිහිටයි.

μ යනු බිත්තිය හා S හි අර්ධ ගෝලීය පෘෂ්ඨය අතර ඝර්ෂණ සංගුණකය නම්, $\mu \geq 3$ බව පෙන්වන්න.

(5)

සමමිතිකයක ස්කන්ධ කේන්ද්‍රය G, OA මත පිහිටයි.

Scanned by CamScanner

OC= x වනුයි ද ρ ඝනත්වය වනුයි ද සලකමු. එවිට.

$$dm = n(a^2 - x^2)dx\rho$$

එවිට

$$\bar{x} = \frac{\int_0^a n(a^2 - x^2)\rho x\, dx}{\int_0^a n(a^2 - x^2)\rho\, dx} \quad (15)$$

$$= \frac{\int_0^a (a^2x - x^3)\, dx}{\int_0^a (a^2 - x^2)\, dx} = \frac{\left(a^2\frac{x^2}{2} - \frac{x^4}{4}\right)\Big|_0^a}{\left(a^2x - \frac{x^3}{3}\right)\Big|_0^a} \quad (10)$$

(5)

$$= \frac{\left(\frac{a^4}{2} - \frac{a^4}{4}\right)}{\left(a^3 - \frac{a^3}{3}\right)} = \frac{3}{8}a$$

එම නිසා O සිට කේන්ද්‍රයට පැමිණෙන දුර $\frac{3}{8}a$ වේ. (5) $\boxed{40}$

Maths අපි .com

Scanned by CamScanner

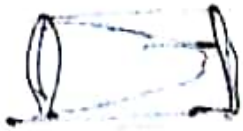

a

$\pi a^3\rho \cdot a/2 = \frac{2}{3}\pi a^3\rho \times \frac{3}{8} + \pi a^3\rho\left(1-\frac{2}{3}\right)\bar{x}$

$\bar{x} = 3a/4$

වස්තුව	ස්කන්ධය	O සිට දূර
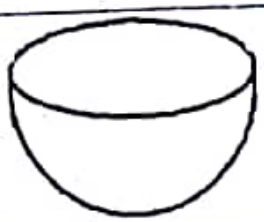	$\frac{2}{3}\lambda\pi a^3\rho$ (5)	$\frac{11}{8}a$ (5)
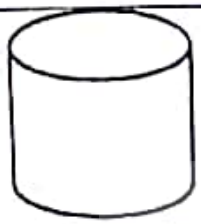	$\pi a^3\rho$ (5)	$\frac{1}{2}a$ (5)
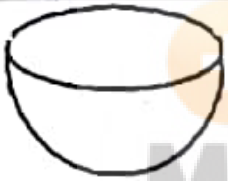	$\frac{2}{3}\pi a^3\rho$ (5)	$\frac{3}{8}a$ (5)
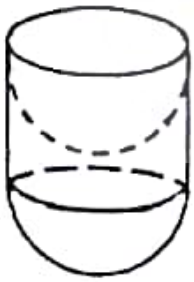	$\left(\frac{2}{3}\lambda+\frac{1}{3}\right)a^3\rho$ (5)	$\bar{x}$

(5)

සමමිතිය මගින් ස්කන්ධ කේන්ද්‍රය සමමිතික අක්ෂය මත පිහිටයි.

$$\frac{1}{3}(2\lambda+1)\pi a^3\rho\bar{x}_1 = \frac{11}{8}a\times\frac{2}{3}\pi a^3\lambda\rho + \frac{a}{2}\times\pi a^3\rho - \frac{3}{8}a\frac{2}{3}\pi a^3\rho$$

$\left(\pi a^3\rho - \frac{2}{3}\pi a^3\rho + \frac{2}{3}\pi a^3\rho\right)\bar{x} =$

$$\frac{1}{3}(2\lambda+1)\bar{x} = \frac{11}{8}a\times\frac{2\lambda}{3} + \frac{a}{2} - \frac{3a}{8}\times\frac{2}{3}$$

$$= \frac{11\lambda}{12}a + \frac{a}{2} - \frac{a}{4} = \frac{1}{12}(11\lambda+3)a$$

$$\bar{x} = \frac{(11\lambda+3)a}{4(2\lambda+1)}$$ (10)

Maths අපි .com

Scanned by CamScanner

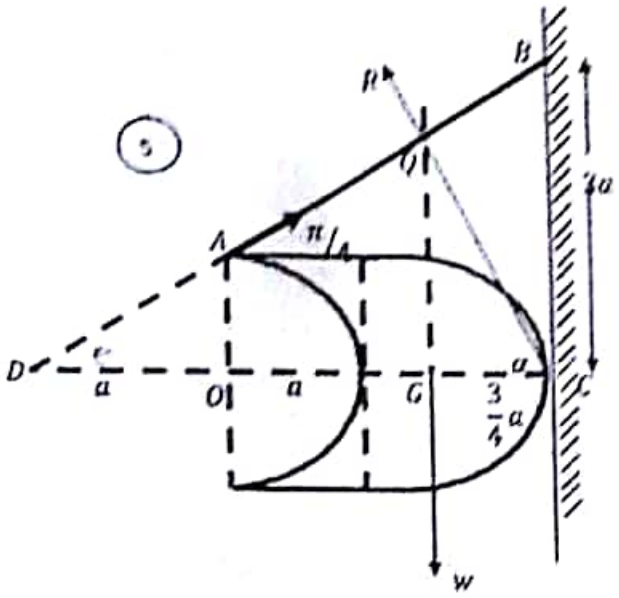

5

$\lambda = 2$ වර $\quad \bar{x} = \frac{5a}{4}$, 5

සමතුලිතතාව සඳහා,

5

10 $\quad \mu \geq \tan\alpha = \frac{QG}{GC} = \frac{\frac{5a}{4}}{\frac{3a}{4}} = 3.$

5

$\therefore \mu \geq 3.$ 5

35

$R = T\cos\theta \quad \text{—(1)}$

$T\sin\theta = W - F \quad \text{—(2)}$

$\frac{T\sin\theta}{T\cos\theta} = \frac{W-F}{R}$

$F + 2a - W \times \bar{x} - Ra = 0$

$2F - R = \frac{5W}{4}$

$W \times (2a - \bar{x}) = R \times 3a$

$R = W/4$

$F = \frac{3W}{4}$

Scanned by CamScanner